بسم الله الرحمن الرحیم

نقشه کشی صنعتی

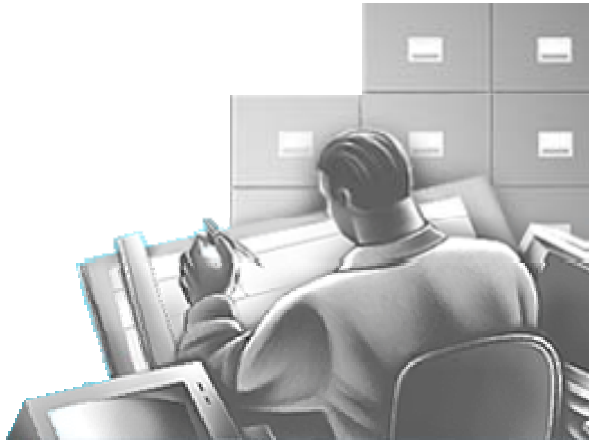

سرفصل درس

- تعریف نقشه، چگونگی ایجاد تصویر، انواع تصویر، رسم سه تصویر
- اصل ارتباط بین تصاویر و کاربردآن، رسم شش تصویر
- اصول کلی نقشه‌خوانی، مجهول‌یابی برای پروش قدرت تجسم
- روش‌های آنالیز سطح و حجم در شناخت و تجسم از روی تصاویر موجود
- انواع تصاویر مجسم؛ تصاویر مجسم ایزومتریک قائم، دیمتریک قائم، ایزومتریک مایل و دیمتریک مایل
- طریقه ترسیم تصاویر مجسم به روش جعبه‌ای و به روش محوری

سرفصل درس

- رسم تصاویر دایره‌ها در تصاویر مجسم
- برش و انواع آن (برش ساده، برش شکسته، برش شعاعی، نیم برش)، اصول برش و قواعد هاشور
- آشنایی با برش‌های دیگر(برش موضعی، برش گردشی، برش گردشی جابجا، برش‌های خاص)، استثنائات برش
- آشنایی کلی با نقشه‌های کارگاهی و مرکب (مونتاژ)
- اندازه نویسی نقشه‌های کارگاهی و نقشه‌های مرکب
- آشنایی کلی با تولرانس‌ها و انطباقات در نقشه‌های مرکب

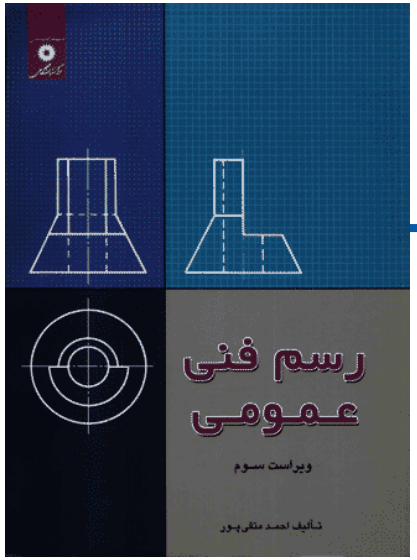

مراجع درس

۱- رسم فنی و نقشه‌های صنعتی — مهندس احمد متقی‌پور

۲- اصول نقشه‌کشی صنعتی — مهندس حسین نصر

۳- نقشه‌کشی صنعتی ۱ — مهندس مرجانی

۴- رسم فنی — مهندس محمد مهدی روحانی

۵- نقشه‌کشی صنعتی ۱ — حبیب‌الله حدادی

۶- جزوه درسی نقشه‌کشی و نقشه‌خوانی مهندسی (۱)

6- Engineering drawing — S. Bogolyubov

7- Engineering drawing and Graphic technology — T. French

8- Graphic science and design — T. French

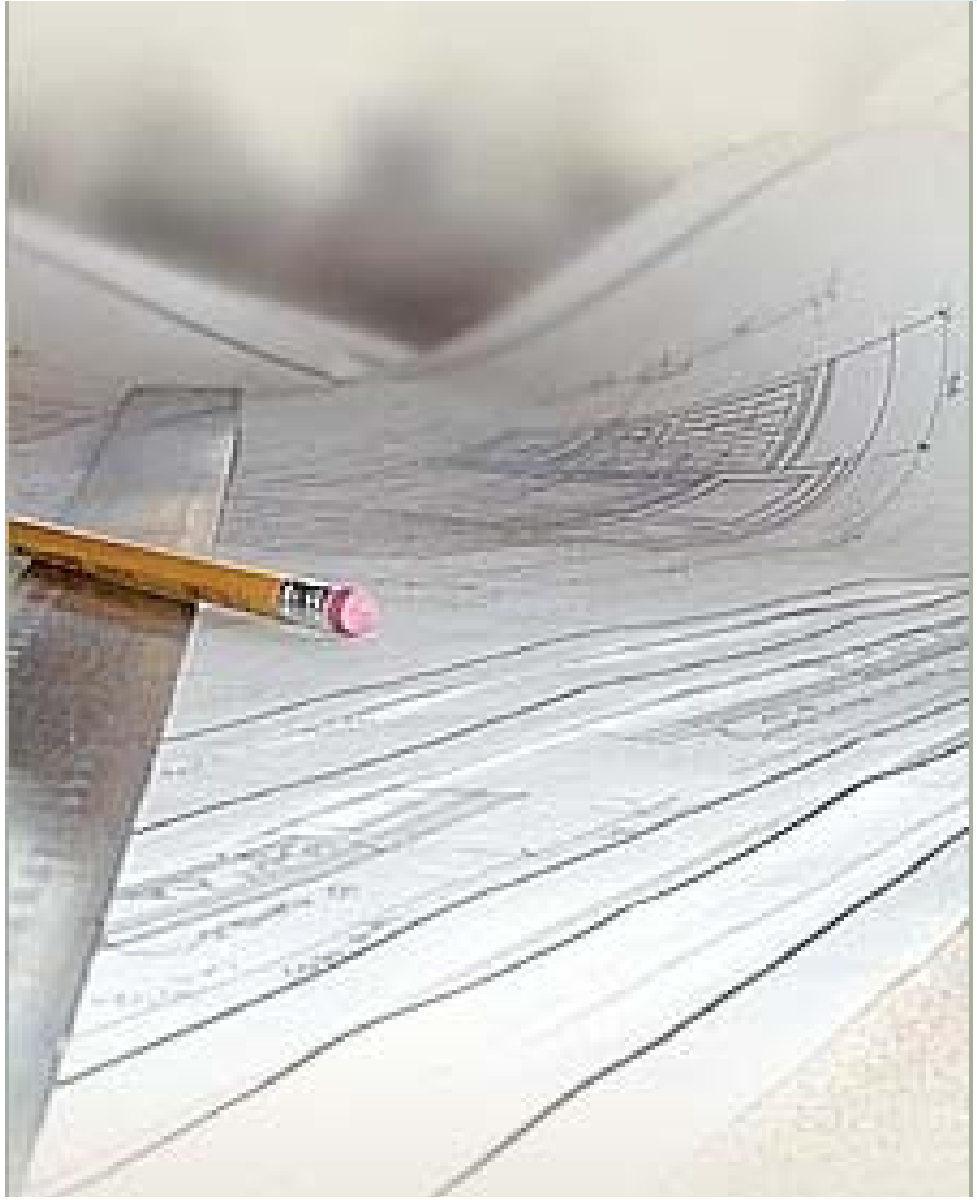

زبان گرافیک

زبان گرافیک

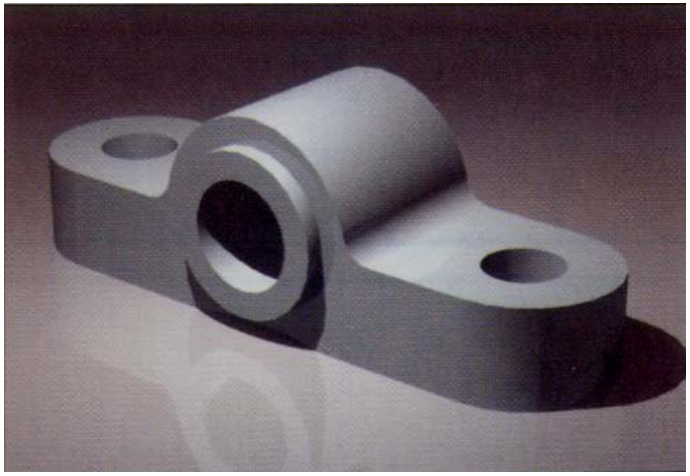

سعی کنید شکل روبرو را توصیف نماید.

اگر شخص دیگری بخواهد توصیف شما را رسم نماید، آیا بر این شکل منطبق است؟

مسلماً بیان شما برای معرفی شکل و ابعاد این جسم کافی نخواهد بود.

اجزای زبان گرافیک

زبان گرافیک در کاربردهای مهندسی با استفاده از خطوط، سطوح، گوشه‌ها (رأس‌ها) و محیط یک جسم را معرفی می کند.

این زبان تحت عنوان، "رسم" و یا "نقشه کشی" شناخته می‌شود.

ترسیم را می‌توان بدون ابزار، به کمک وسایل نقشه کشی و یا روش رایانه‌ای انجام داد.

ترسیم بدون ابزار

در این روش، خطوط بدون استفاده از ابزاری به کمک مداد (و پاک کن) رسم می‌شوند.

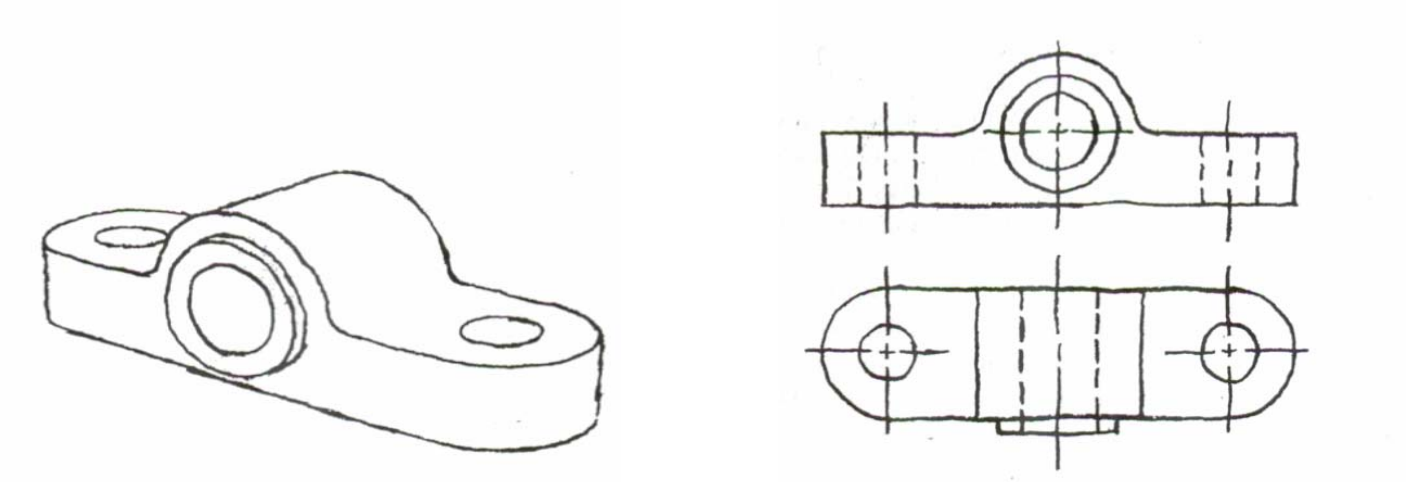

مثال:

ترسیم با ابزار

در این روش، خطوط مستقیم، دوایر و منحنی‌ها با استفاده از وسایل نقشه‌کشی و با دقت رسم می‌شوند. از این رو در این روش، ترسیم با مقیاس خواهد بود.

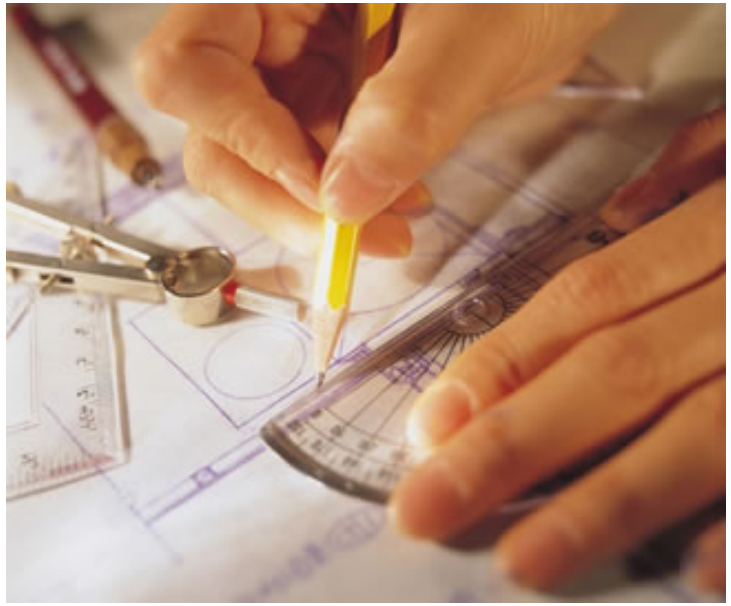

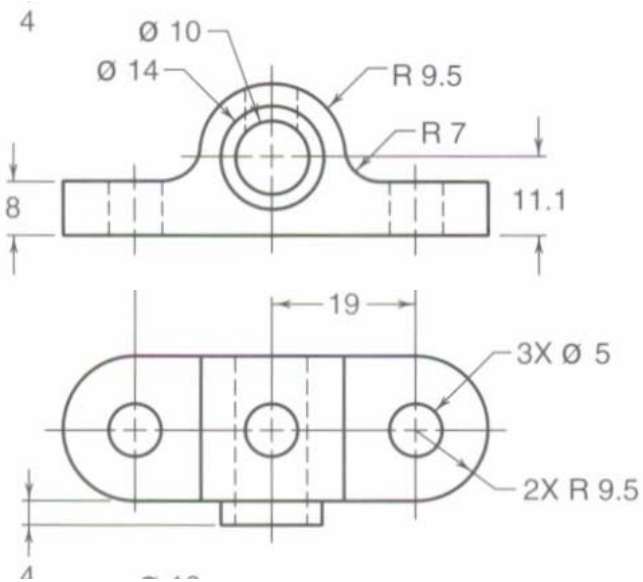

مثال:

ترسیم با رایانه

در این روش، نقشه‌های صنعتی با استفاده از نرم افزارهای تجاری نظیر *AutoCAD*, *Solid works*, *Catia*, ... رسم می‌شوند.

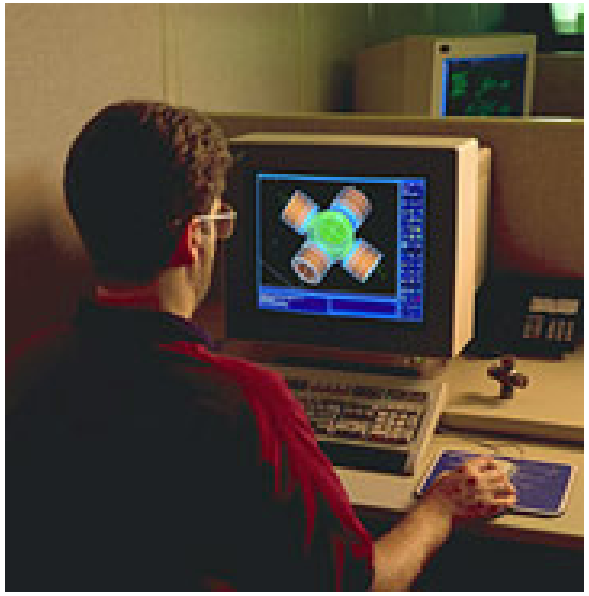

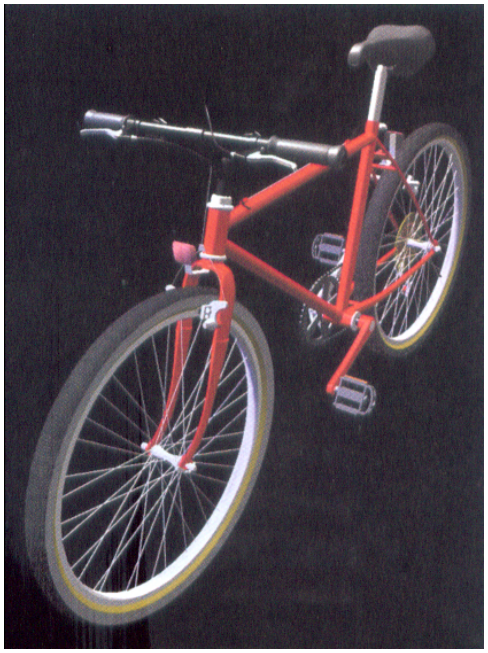

مثال:

ترسیم با رایانه

نقش رایانه در گرافیک:

با ورود رایانه و پیدایش نرم‌افزارهای متعدد ترسیمی این توهم به‌وجود می‌آید که رسم فنی کهنه و قدیمی شده است. ولی باید توجه داشت که رایانه وسیله‌ای برای سرعت بخشیدن به کارهای ترسیمی است و از خود خلاقیت نشان نمی‌دهد. از این‌رو دانستن اصول ترسیم و روش‌های طراحی برای مهندسان اجتناب ناپذیر است. قدرت تجسم را نمی‌توان از رایانه فرا گرفت، بلکه لازم است با آموختن اصول ترسیم همراه با تمرین عملی بدست آورد.

هدف از این درس، بیان اصول و مبانی نقشه‌کشی است.

اجزای اصلی در نقشه‌کشی صنعتی

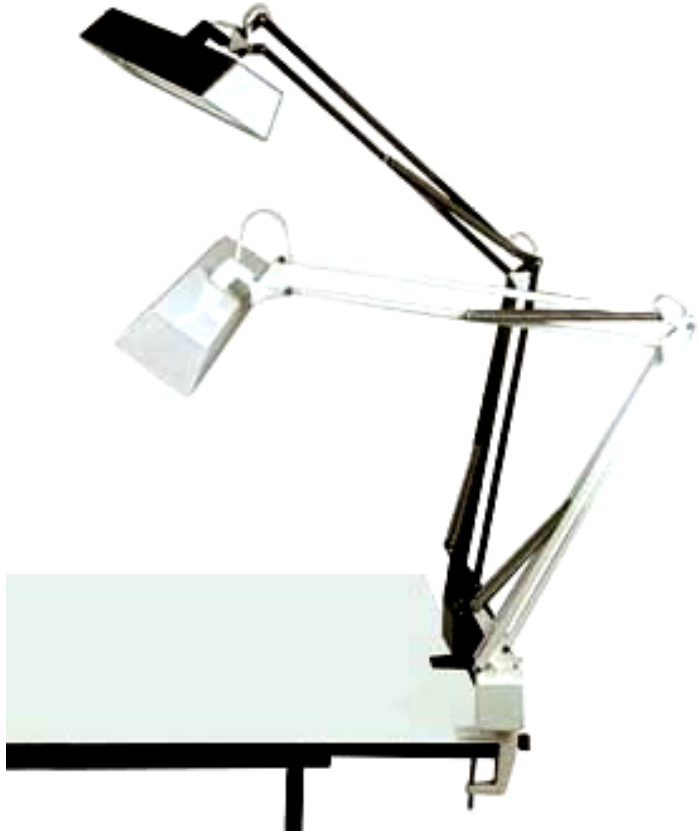

نقشه‌کشی صنعتی شامل دو بخش اصلی است:

۱- زبان گرافیک: با این ابزار عمدتاً هندسه شکل بیان می‌شود.

۲- واژه‌های زبان گرافیک : به کمک این ابزار ابعاد، موقعیت و علائم ویژه برای جسم بیان می‌شود.

اجزای اصلی در نقشه‌کشی صنعتی

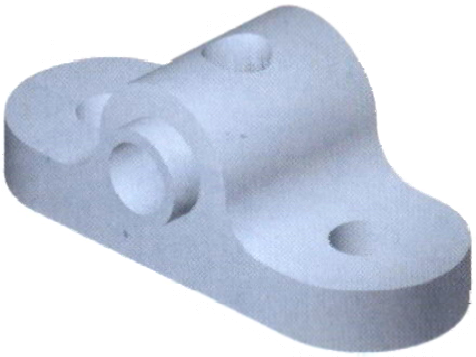

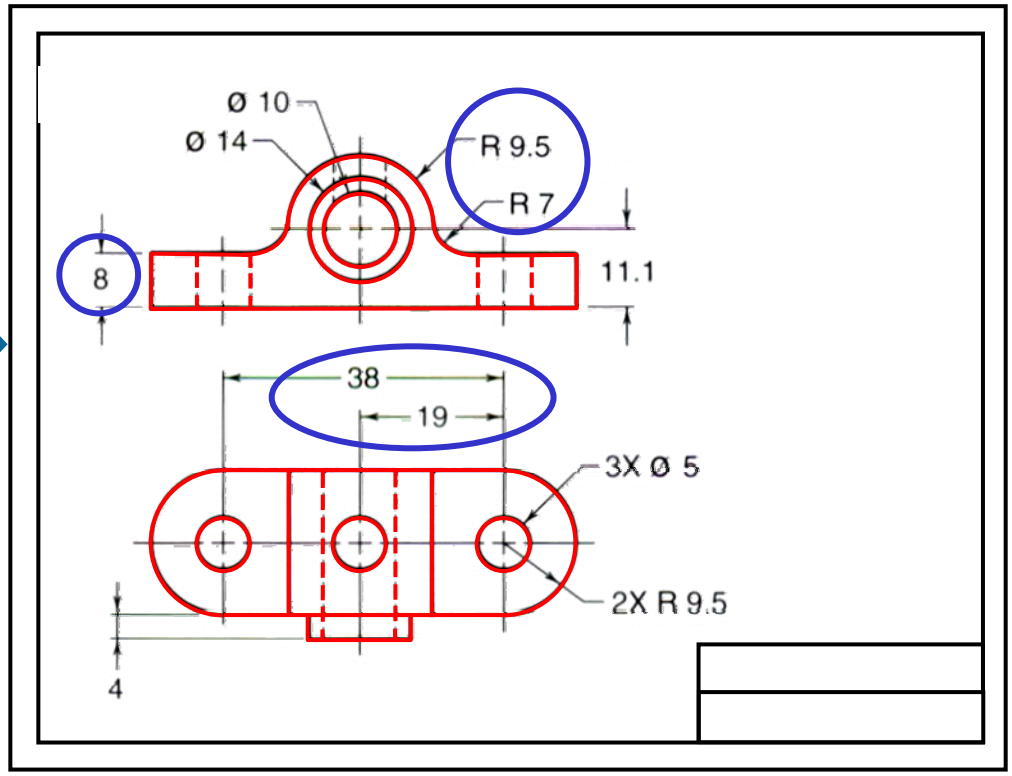

زبان گرافیک

واژه‌های زبان گرافیک

مقدمه‌ای بر گرافیک

گرافیک به فن تهیه علائم و نشانه‌های اختصاری به منظور انتقال سریع یک موضوع به دیگران گفته می‌شود. گرافیک برای معرفی هندسه، شکل، رنگ، تناسب، تجسم اشیاء و اجسام بکار می‌رود. از این‌رو:

گرافیک به عنوان یک وسیله‌ی ارتباطی در رشته‌های مختلف مورد استفاده مختصصان علوم پایه، مهندسی و هنری قرار می گیرد.

گرافیک مهندسی بهترین و سریع‌ترین روش انتقال اطلاعات و دانش فنی-مهندسی به حساب می‌آید. و به عنوان یک زبان بین‌المللی فنی-مهندسی شناخته می‌شود.

مقدمه‌ای بر گرافیک

گرافیک مهندسی: ۱- گرافیک و نقشه‌خوانی

۲- نقشه‌کشی صنعتی

۳- طراحی مهندسی

گرافیک و نقشه‌خوانی:آموزش اصول ترسیم، محاسبات ترسیمی، رسم نقشه‌های مقدماتی و روش خواندن نقشه‌های اجرایی

نقشه‌کشی صنعتی: تهیه نقشه‌های اجرایی برای ساخت قطعات و ماشین آلات صنعتی، تهیه نقشه‌های سوار شده با اندازه‌گذاری و رعایت تولرانس‌ها، انطباقات و مشخصات دقیق و کامل آنها

مقدمه‌ای بر گرافیک

طراحی مهندسی: طراحی شکل ظاهری کلیه مصنوعات صنعتی از جهت رنگ، نما و ابعاد با توجه به فرهنگ استفاده از آن وسایل از نظر فنی و هنری

گرافیک هنری: در این بخش به طراحی آرم یا نشانه‌های تجاری، فرهنگی، تهیه اعلان‌های دیواری (پوستر) و تراکت، طراحی بسته‌بندی‌ها و غیره پرداخته می‌شود.

گرافیک محاسباتی: به روش ترسیم مسایل ریاضی حل می‌شود. نظیر : رسم نوموگرام‌ها، توابع تجربی، رسم منحنی‌های مشتق و انتگرال.

رسم تصویر

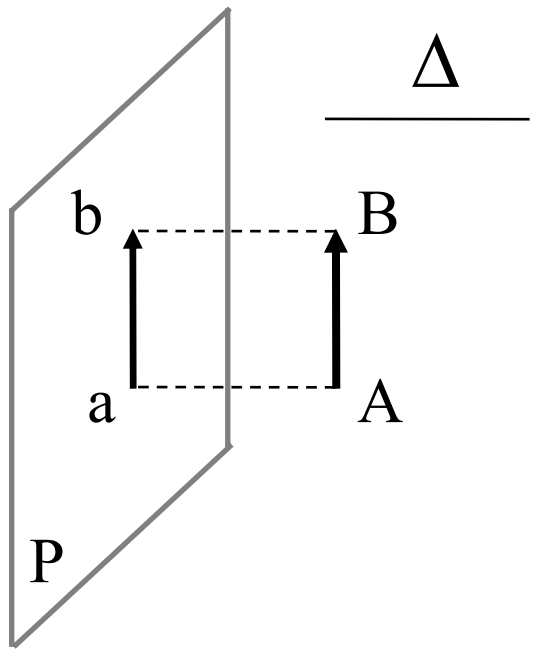

اگر صفحه P را در نظر بگیریم و مقابل آن جسم AB را قرار دهیم،

سپس از نقاط A و B جسم، خطوطی به موازات امتداد Δ رسم کنیم، (شعاع‌های مصور Aa و Bb) تا صفحه P را قطع کنند (نقاط a و b) سپس نقاط به دست آمده را به هم وصل کنیم(ab)، شکل حاصل را تصویر جسم و صفحه P را صفحه تصویر می‌نامیم.

انواع تصویر

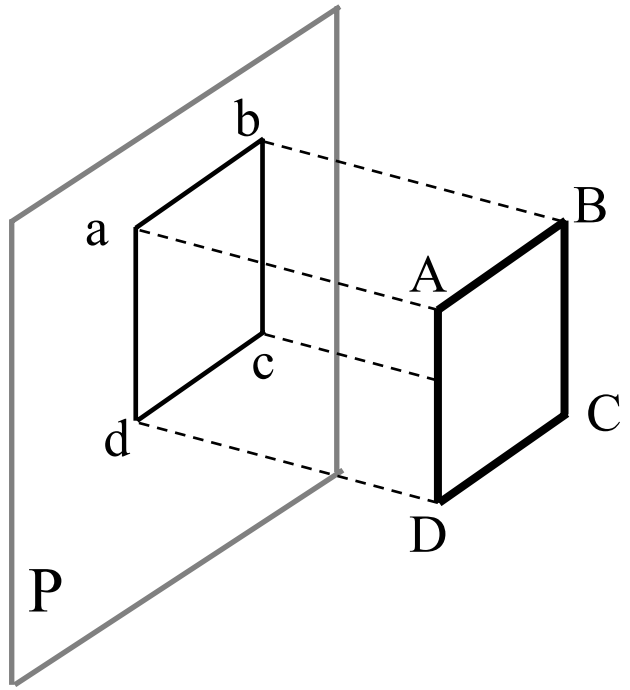

الف- تصویر موازی قائم:

تصویری است که در آن شعاع‌های مصور با هم موازی باشد. اگر شعاع‌های مصور (Aa وBb و Cc وDd) بر صفحه تصویر عمود باشند تصویر حاصل را (abcd)، تصویر موازی قائم می‌گویند.

انواع تصویر

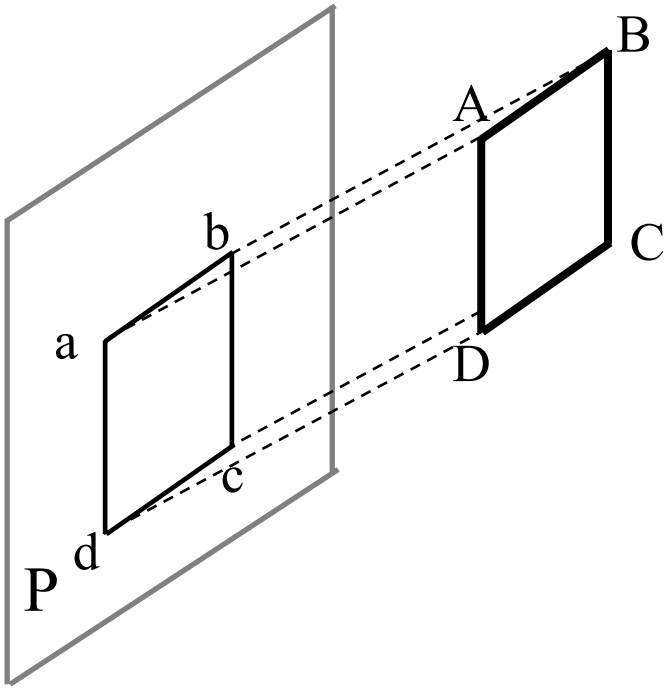

ب- تصویر موازی مایل:

تصویری است که در آن شعاع‌های مصور (Aa وBb و Cc وDd) با هم موازی و بر صفحه تصویر عمود نباشند.

انواع تصویر

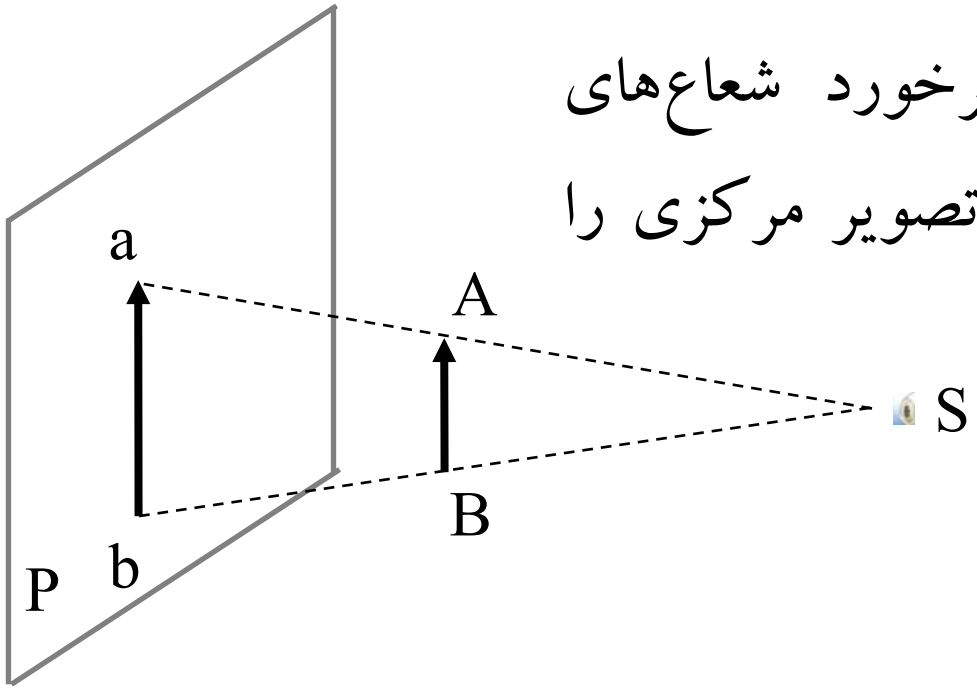

ج- تصویر مرکزی:

تصویری است که در آن شعاعهای مصور (SA و SB) همگرا هستند و از نقطه S یا مرکز دید می‌گذرند. برخورد شعاع‌های مصور با صفحه تصویر، تصویر مرکزی را مشخص می‌کند.

تصویر بر روی صفحه

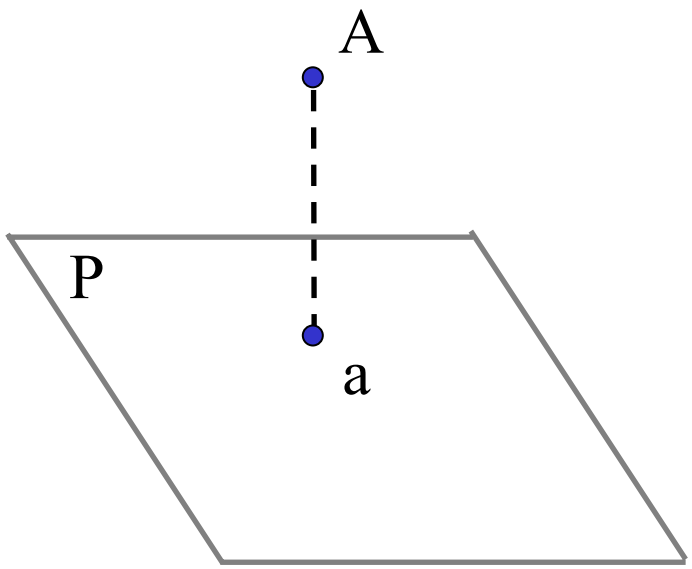

الف- تصویر یک نقطه بر روی صفحه تصویر: از نقطه A عمودی بر صفحه عمود کرده، پای عمود (a) تصویر نقطه A است.

تصویر بر روی صفحه

ب- تصویر یک خط بر روی صفحه تصویر:

یک خط نسبت به صفحه تصویر سه حالت دارد:

۱-

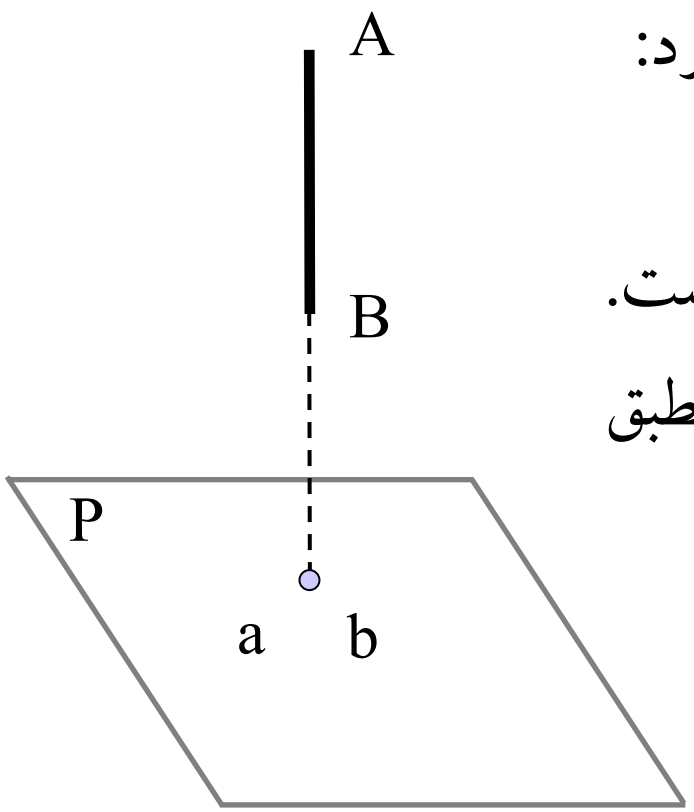

خط بر صفحه تصویر عمود است.

در این حالت تصویر خط (AB) یک نقطه است.

در واقع تصاویر A (a) و B (b) بر هم منطبق است.

تصویر بر روی صفحه

۲-

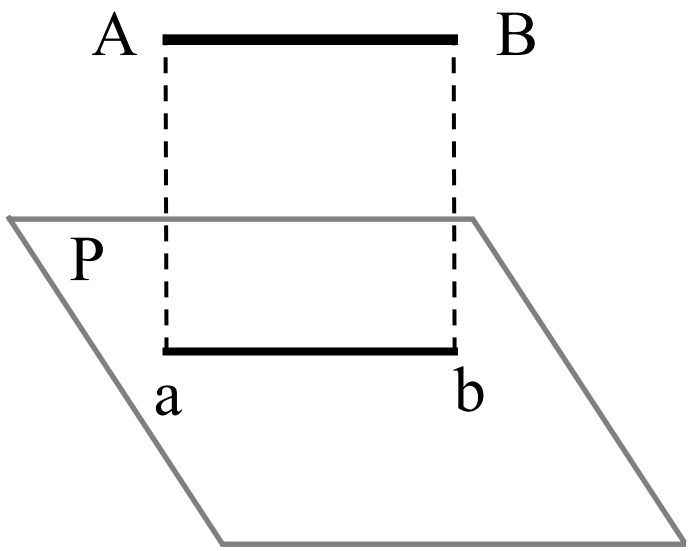

خط موازی با صفحه تصویر است.

در این حالت تصویر خط AB (ab) به اندازه خط AB است.

تصویر بر روی صفحه

۳-

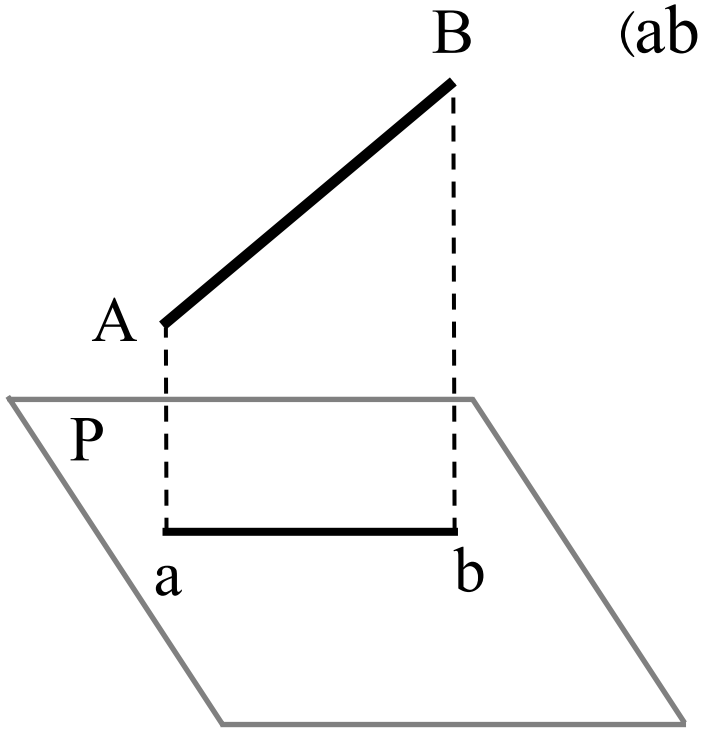

خط نسبت به صفحه تصویر مایل است.

در این حالت تصویر خط AB (ab) کوچکتر از اندازه خط AB است.

تصویر بر روی صفحه

پ- تصویر یک صفحه بر روی صفحه تصویر:

یک صفحه نسبت به صفحه تصویر سه حالت دارد:

۱-

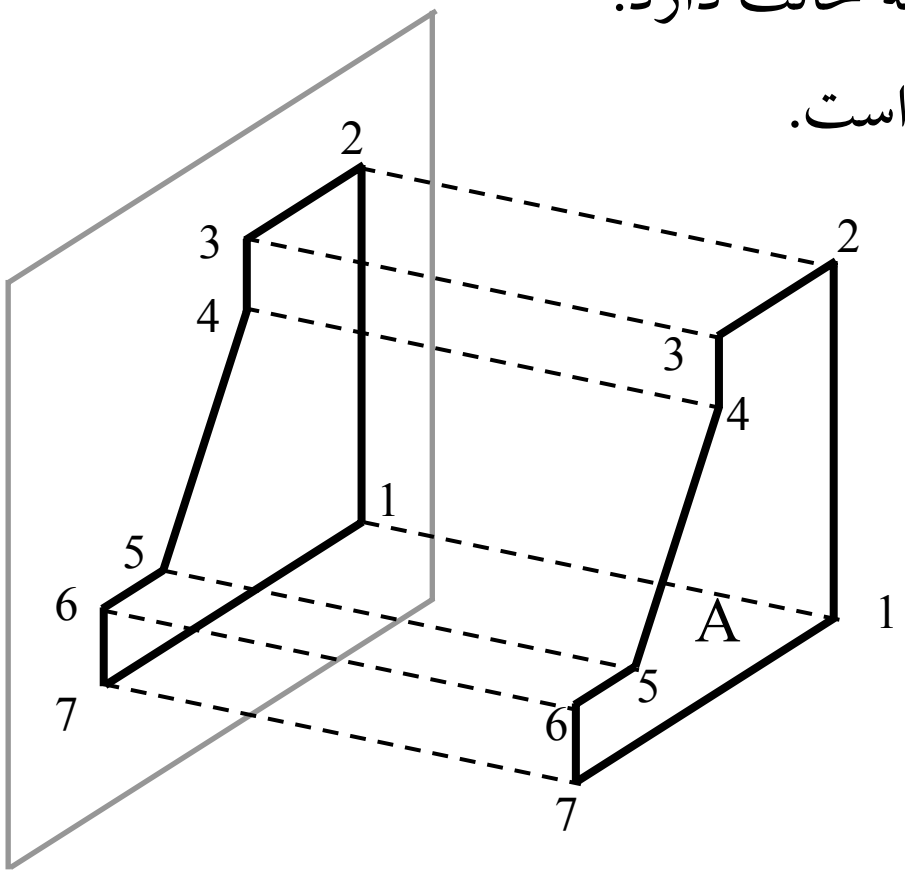

صفحه A موازی با صفحه تصویر است.

در این حالت تصویر صفحه A

به اندازه واقعی رسم می‌شود.

تصویر بر روی صفحه

۲-

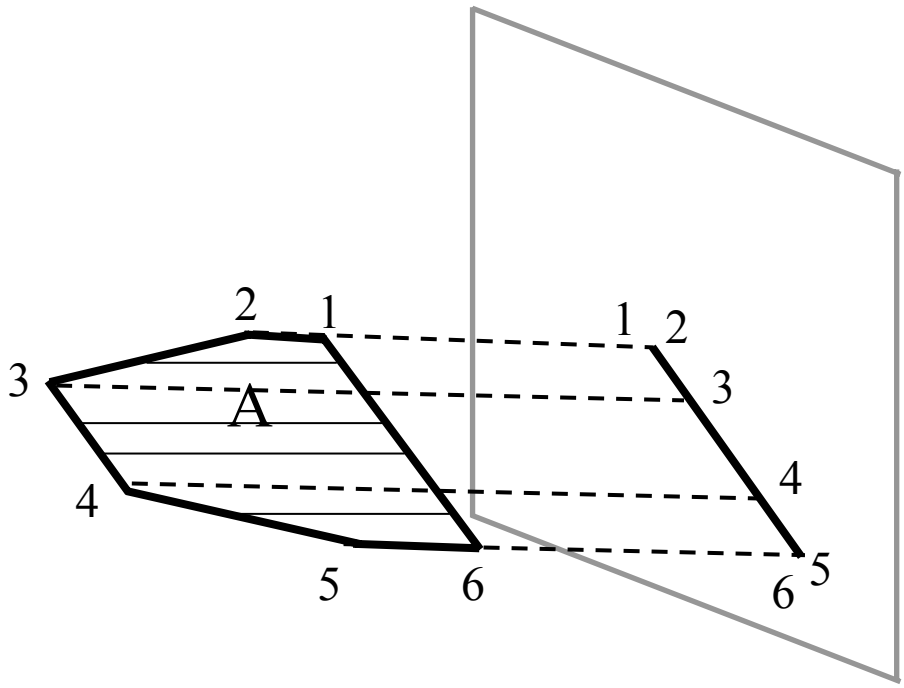

صفحه A عمود بر صفحه تصویر است.

در این حالت تصویر صفحه A

یک خط مستقیم خواهد بود.

تصویر بر روی صفحه

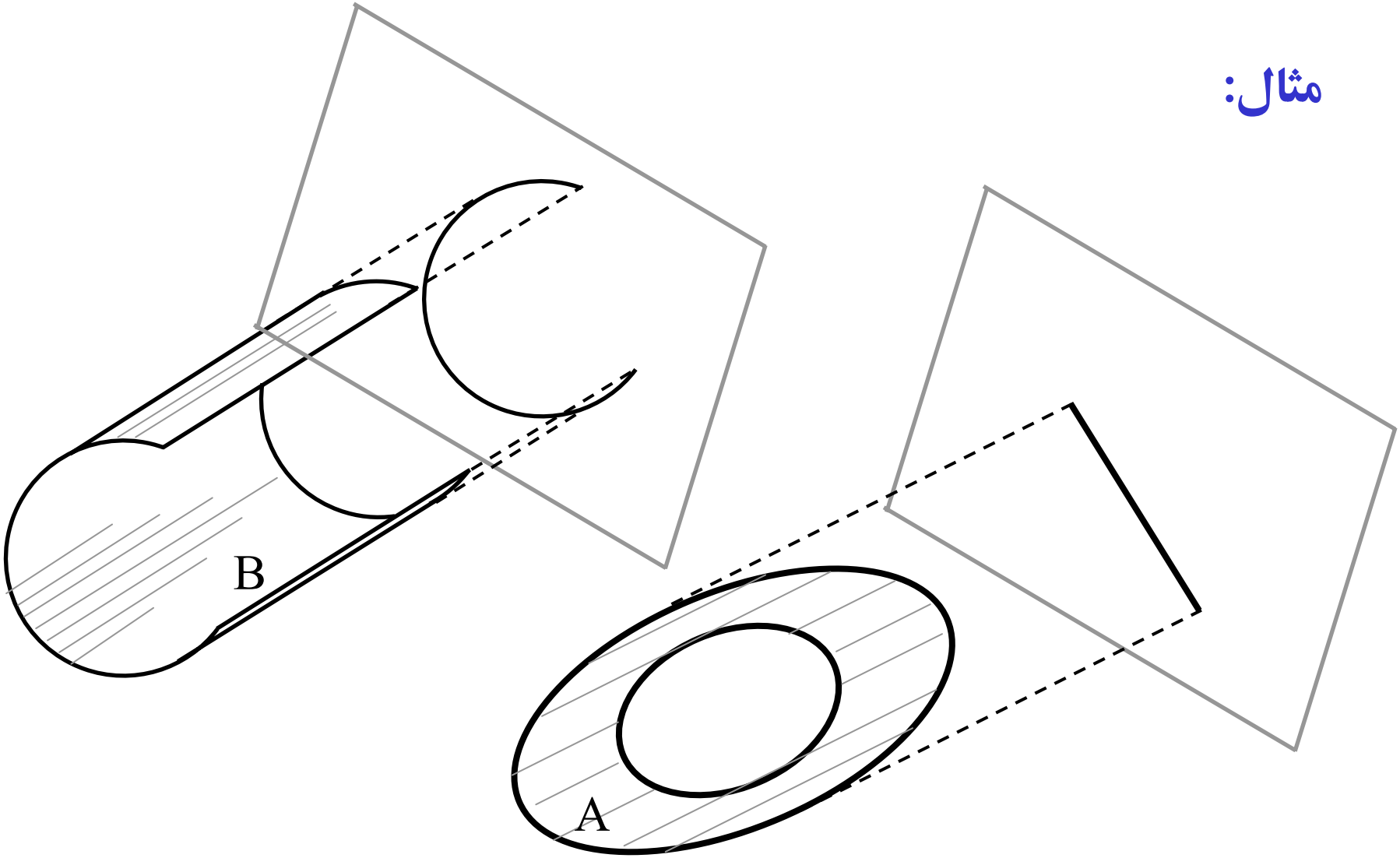

مثال:

تصویر بر روی صفحه

۳-

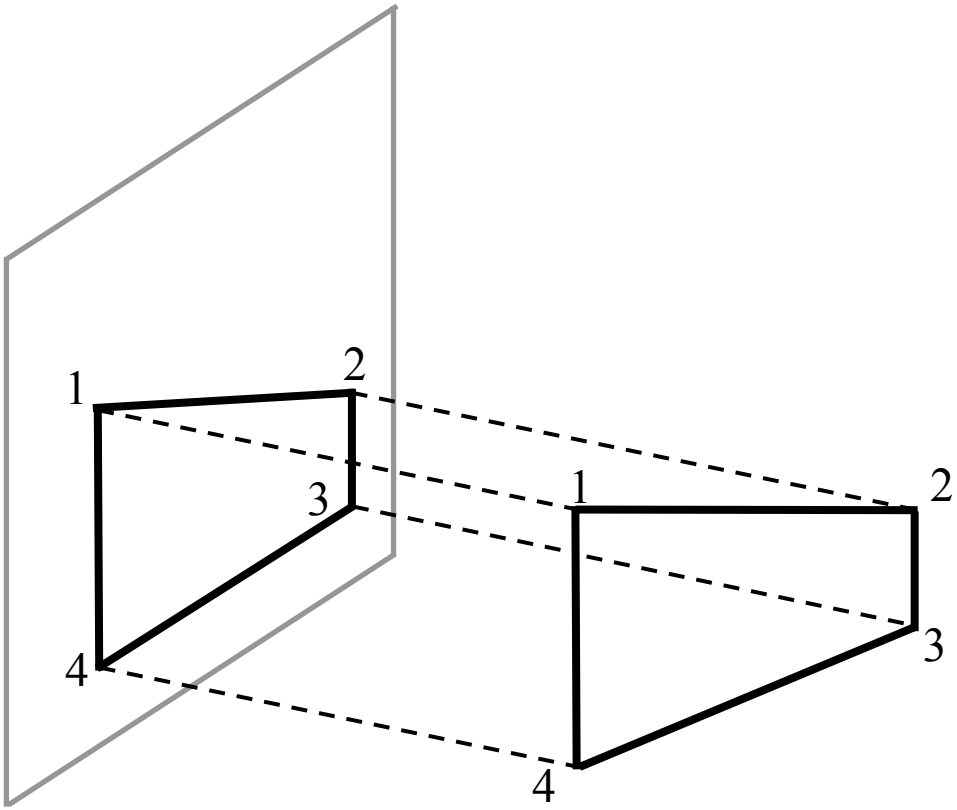

صفحه A نسبت به صفحه تصویر مایل است.

در این حالت تصویر صفحه A به اندازه غیر واقعی رسم می‌شود.

تصویر یک جسم بر روی صفحه

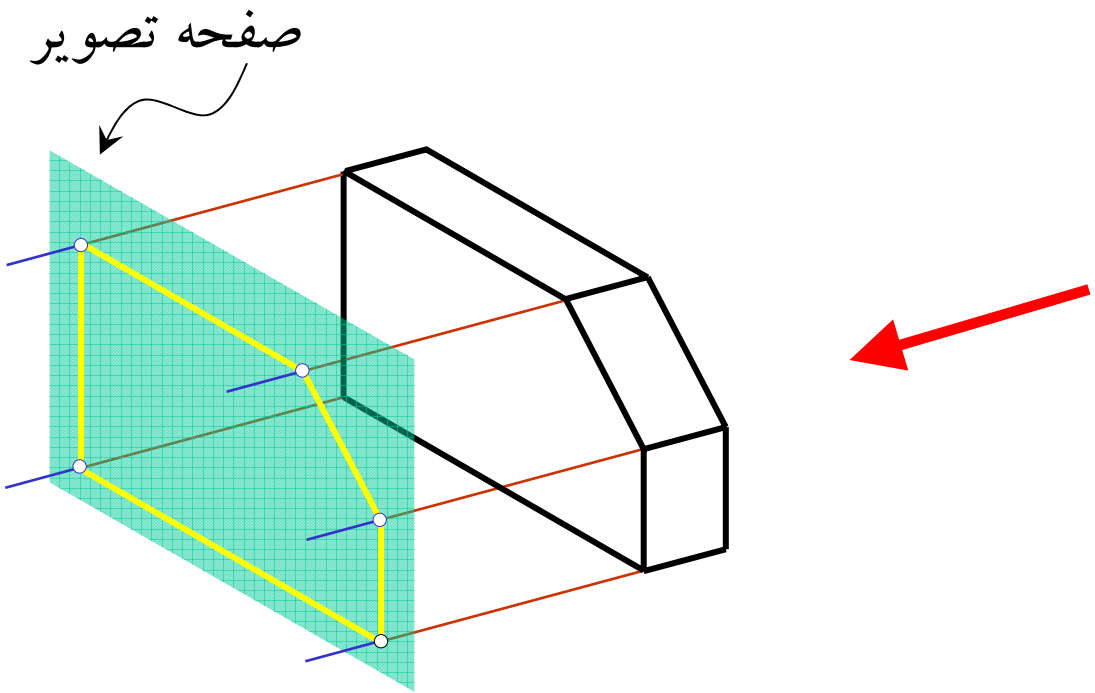

تصویر یک جسم بر روی صفحه

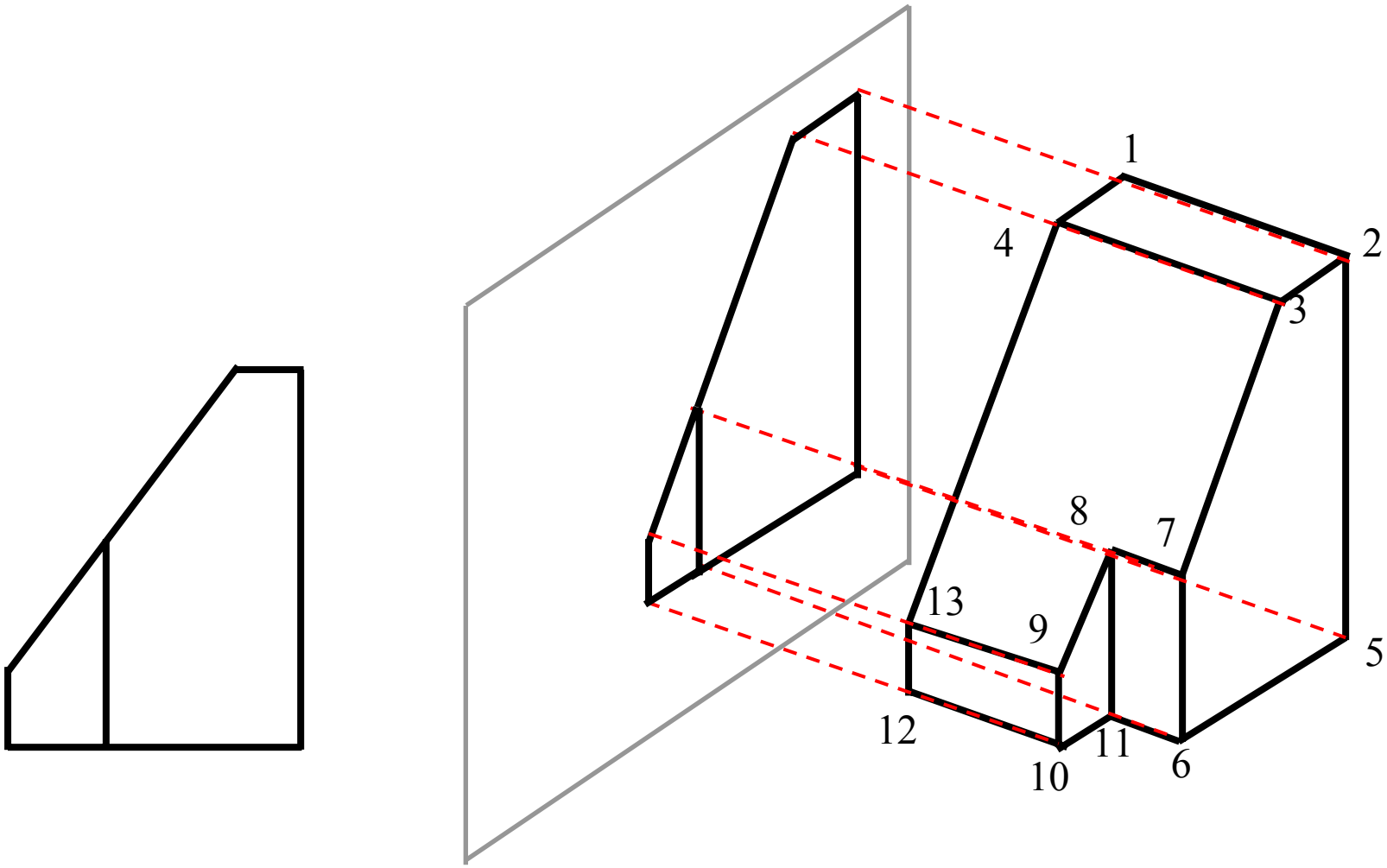

الف- روش تصویر کردن نقاط بر روی صفحه تصویر

تصویر یک جسم بر روی صفحه

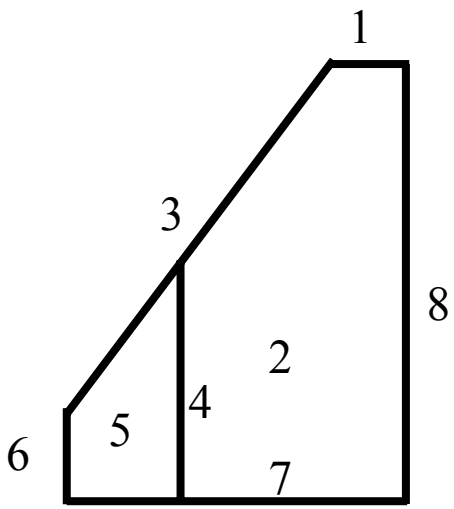

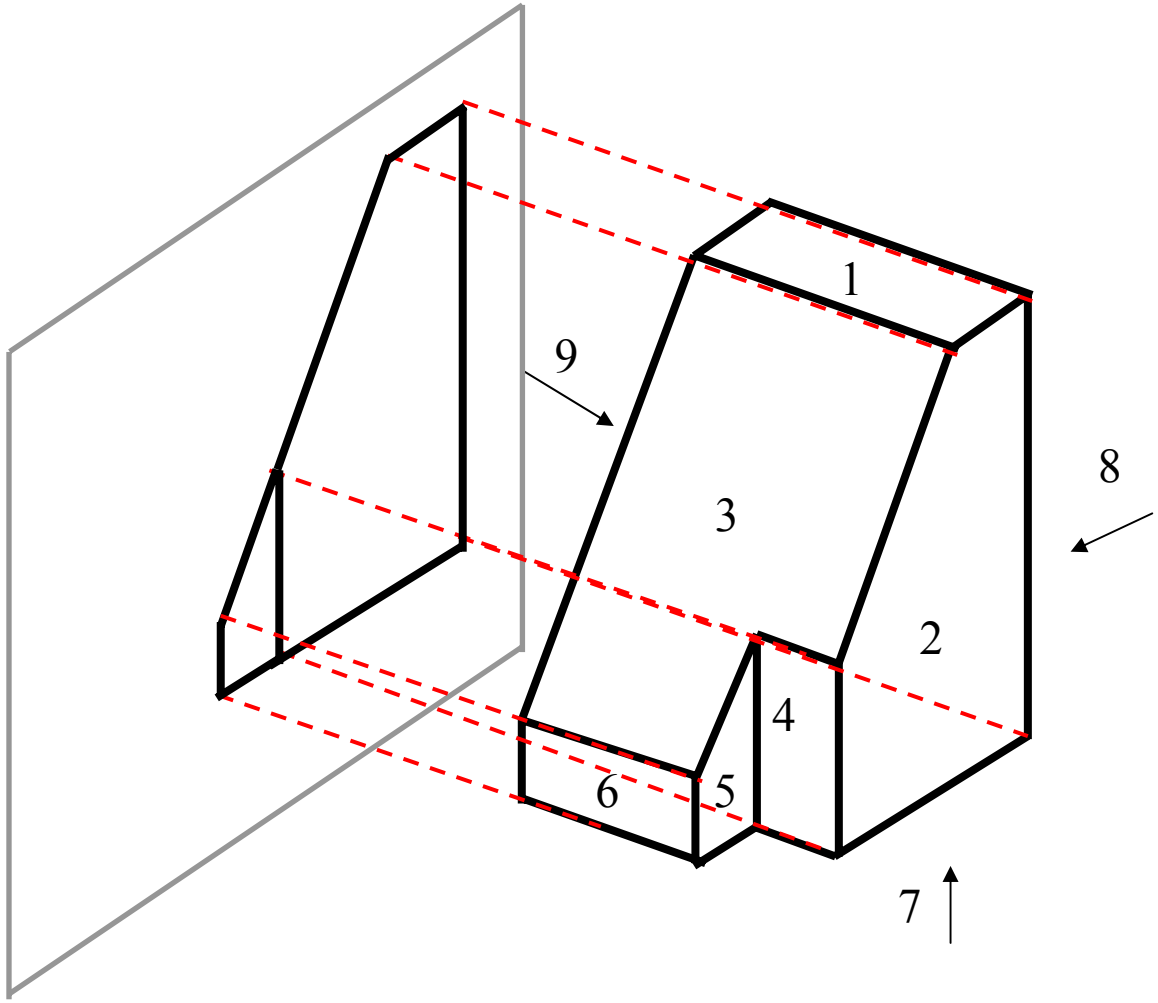

ب- روش تصویر کردن صفحات بر روی صفحه تصویر

رسم سه نما

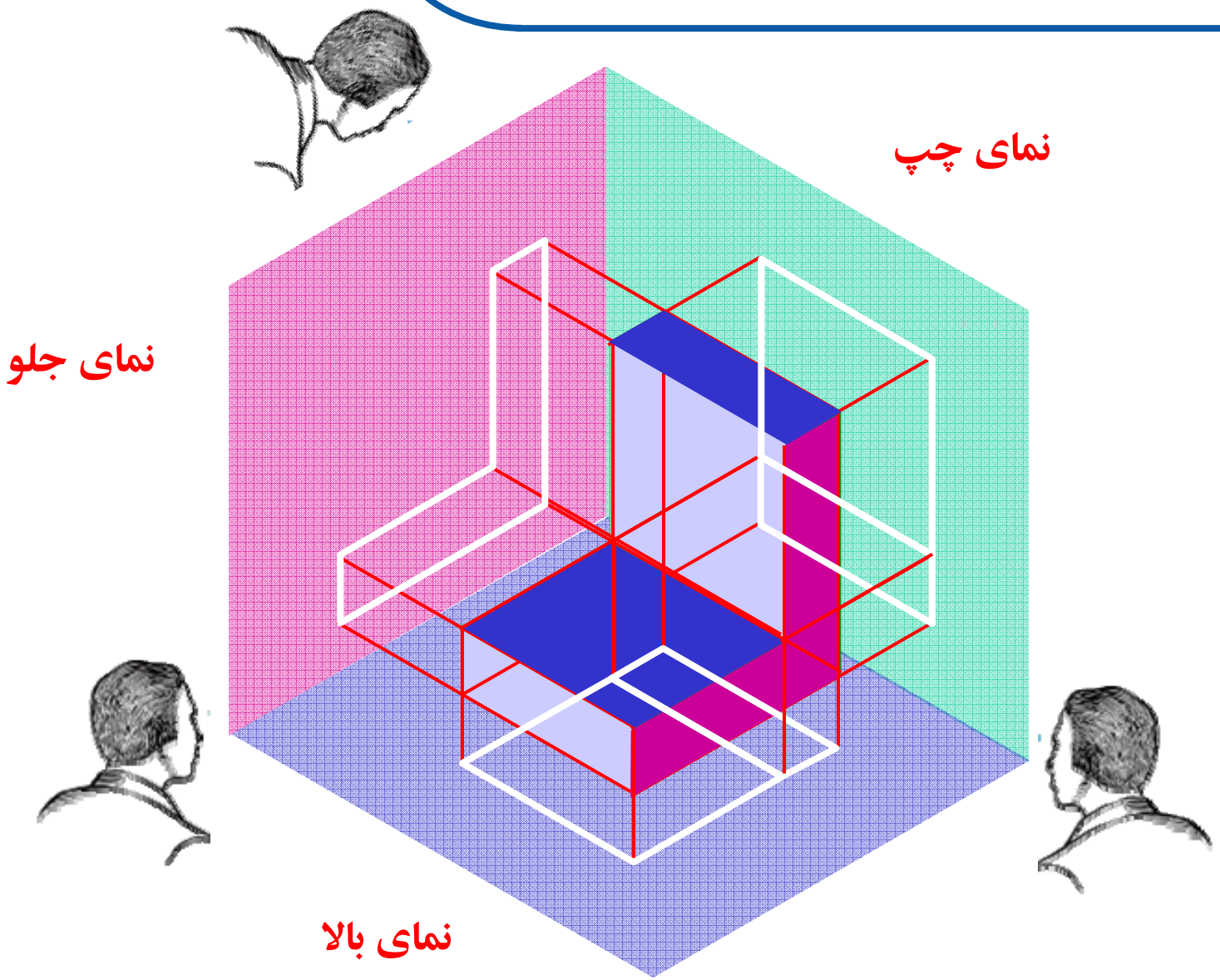

رسم سه نما

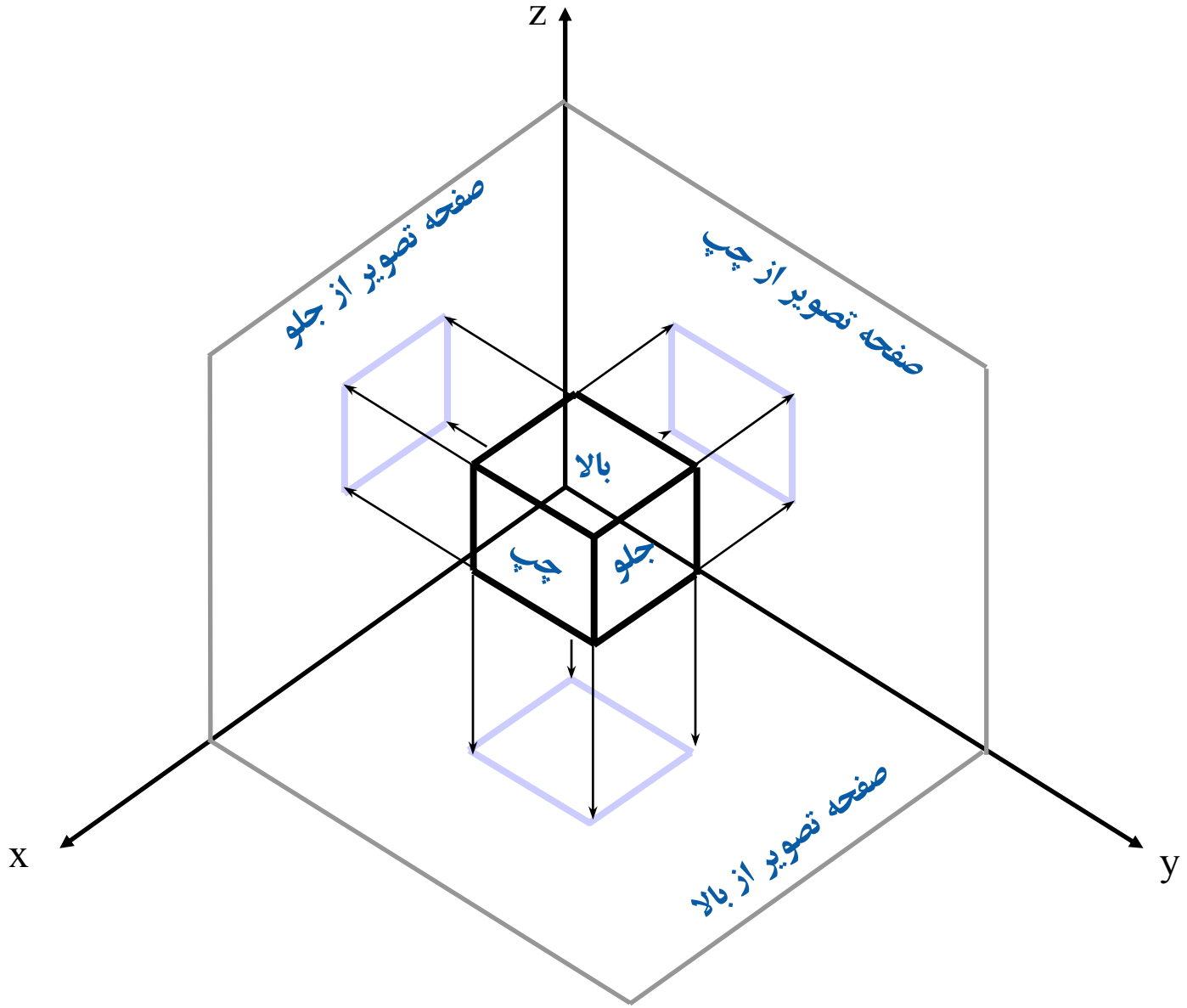
z
x
y
صفحه تصویر از جلو
صفحه تصویر از چپ
صفحه تصویر از بالا
بالا
چپ
جلو

رسم سه نما

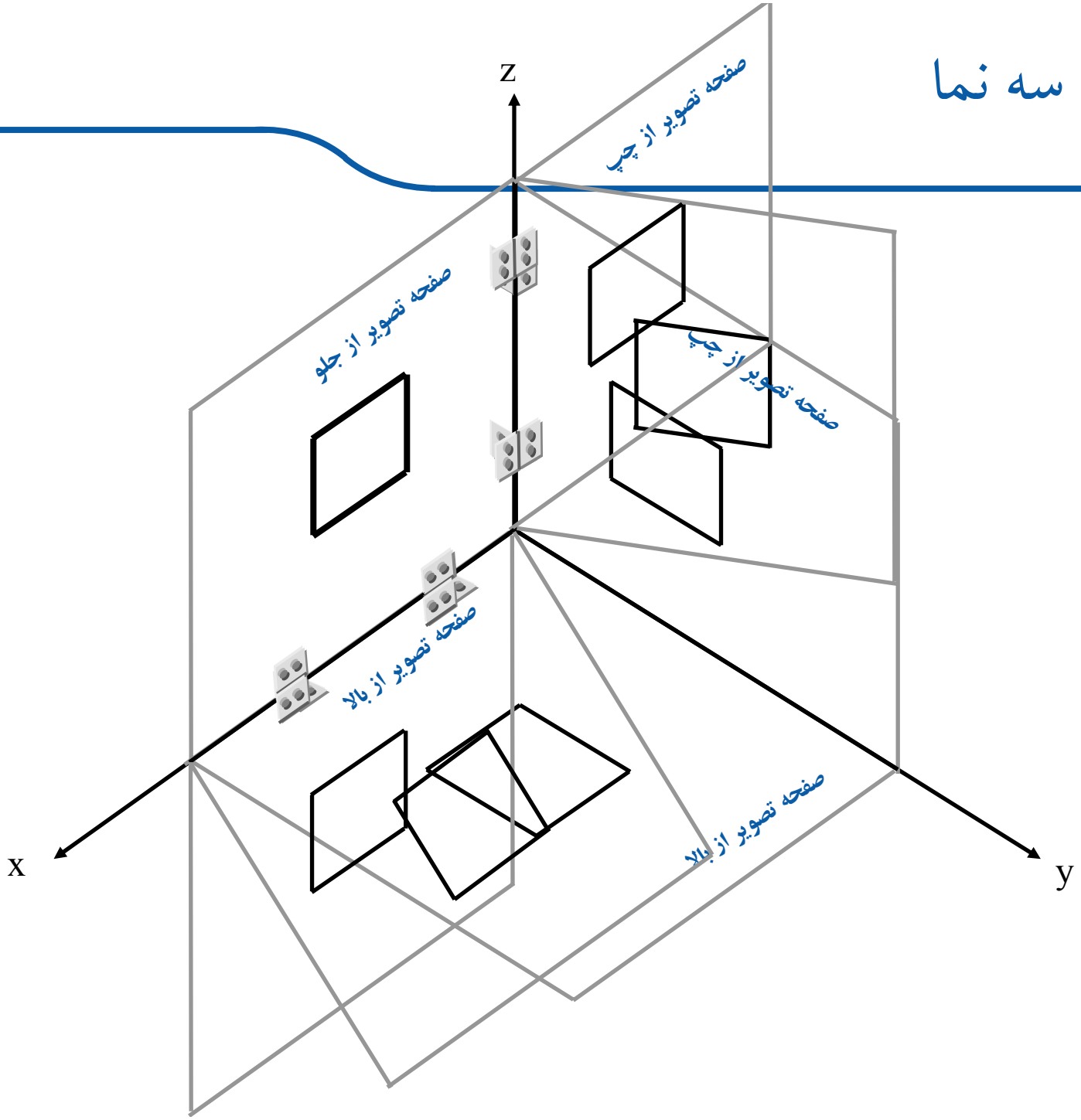
z
صفحه تصویر از چپ
صفحه تصویر از جلو
صفحه تصویر از چپ
صفحه تصویر از بالا
صفحه تصویر از بالا
x
y

رسم سه نما

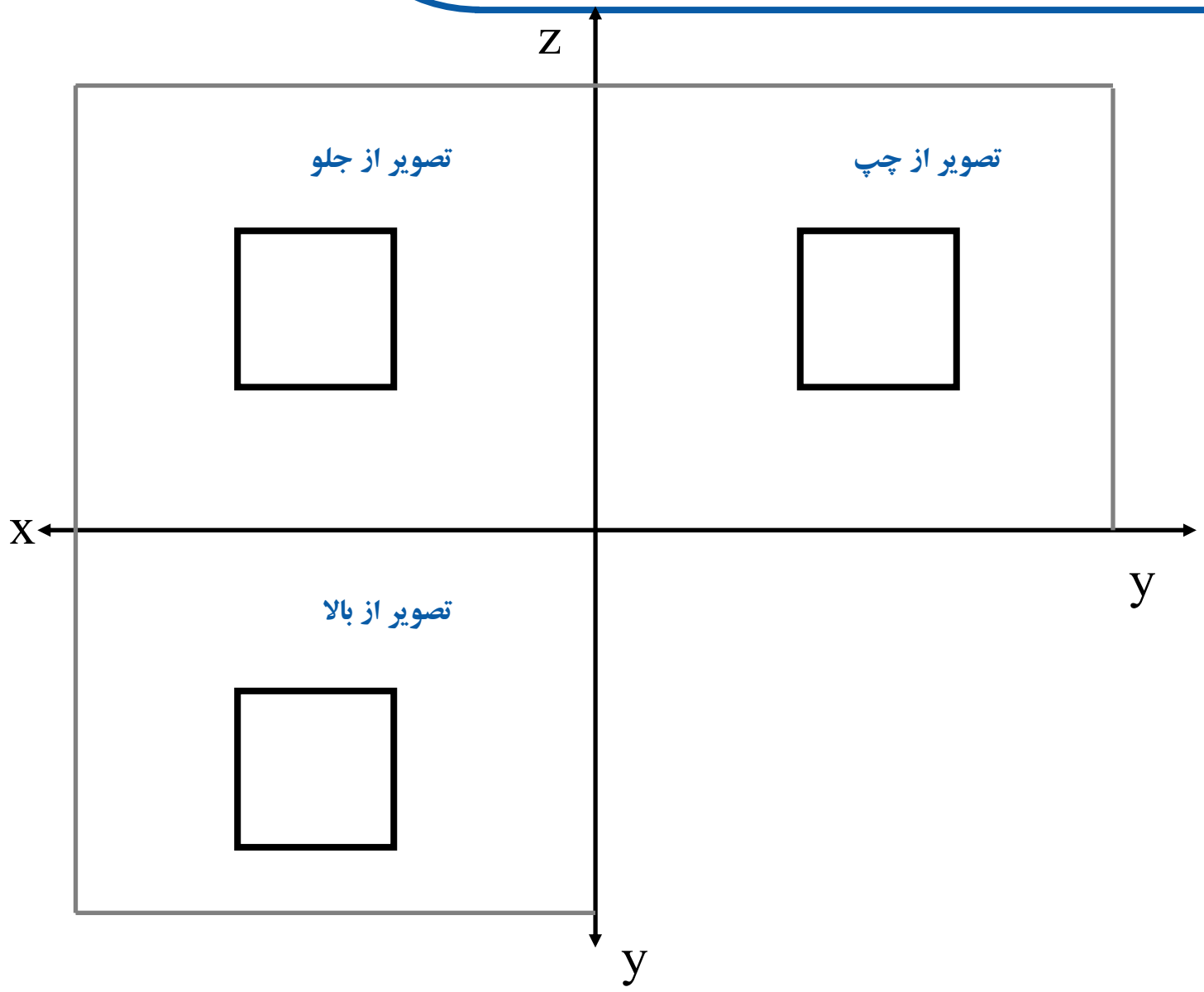

رسم سه نما

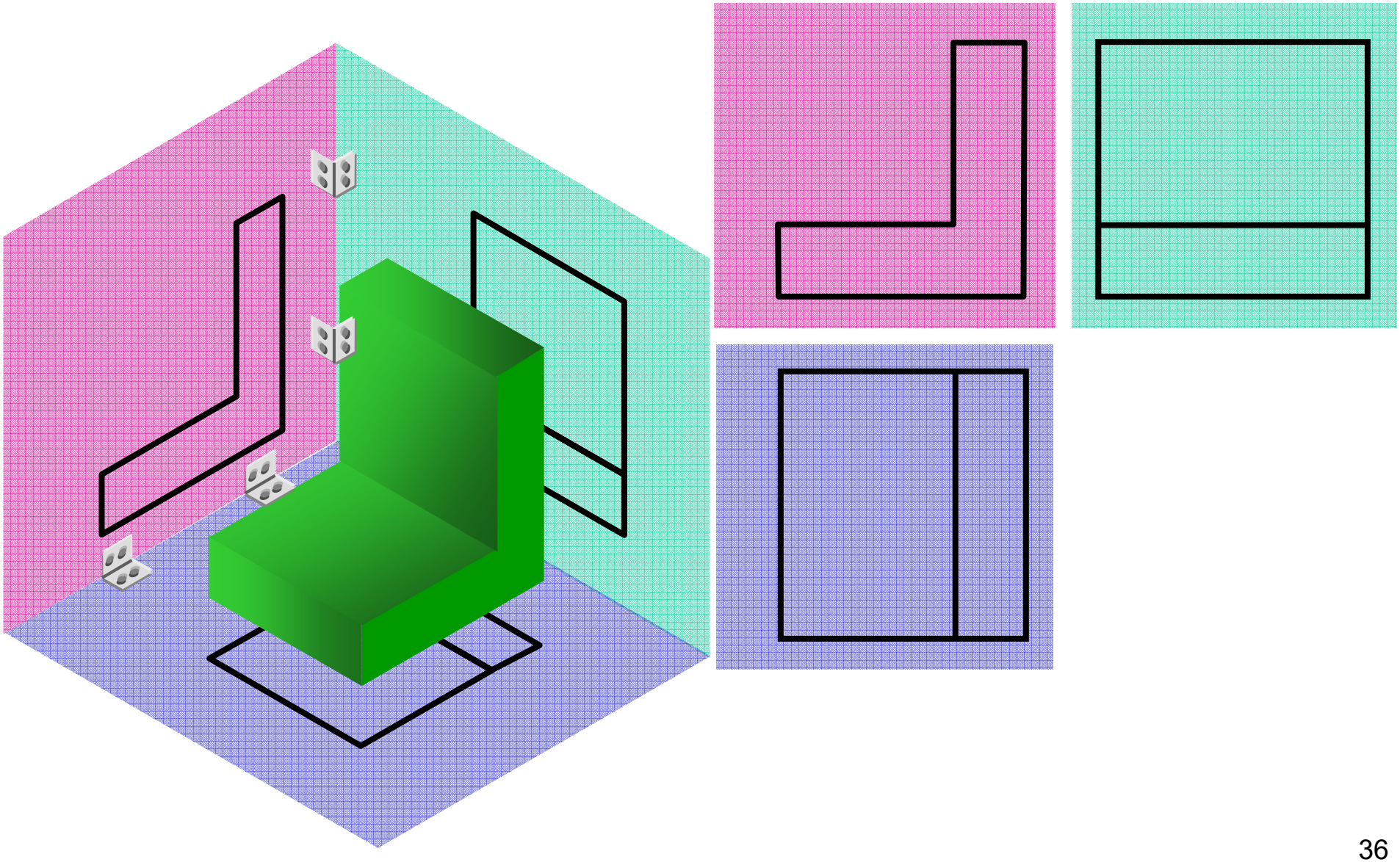

رسم سه نما

مثال ۱:

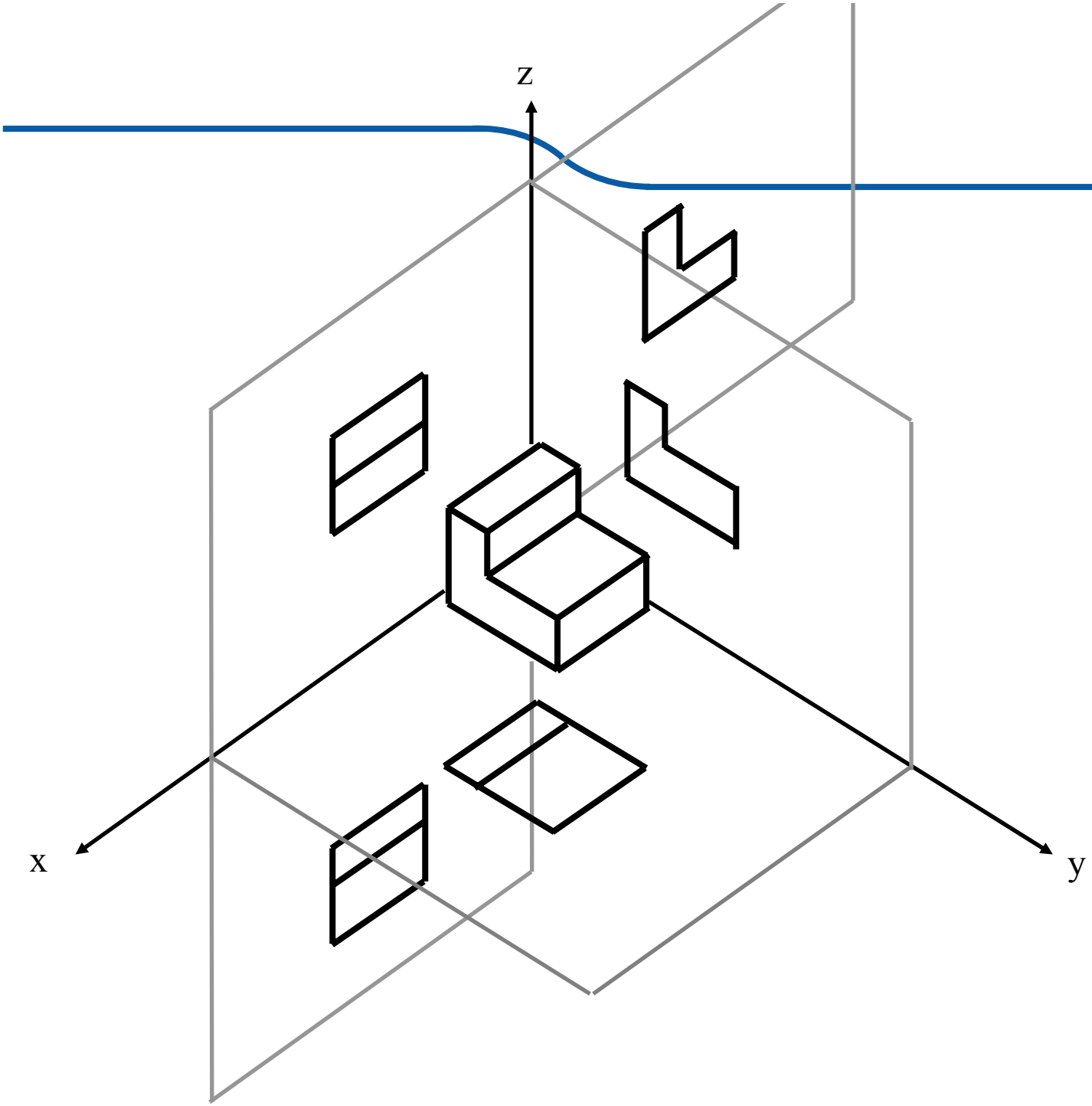

رسم سه نما

مثال ۱:

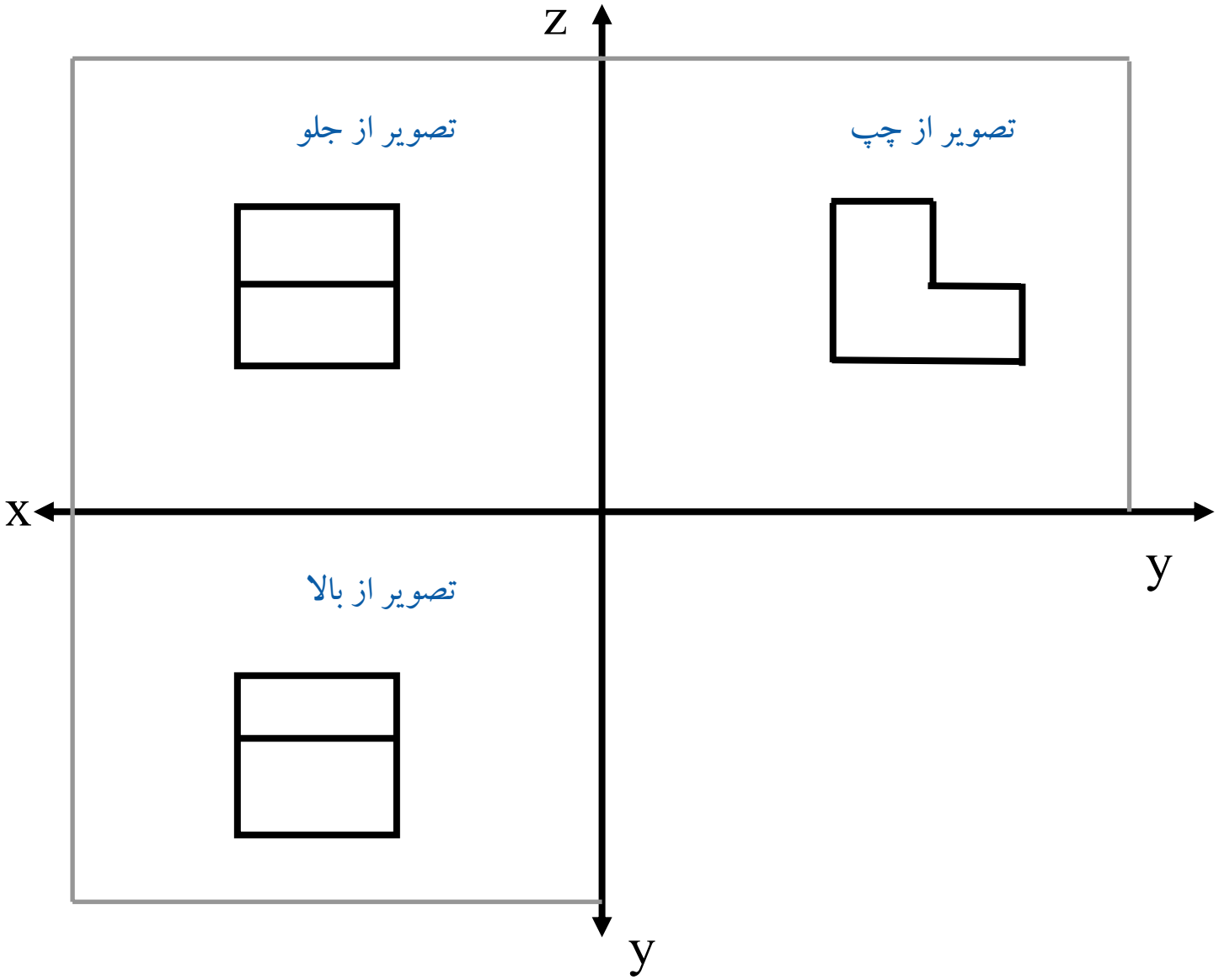

رسم سه نما

مثال ۲:

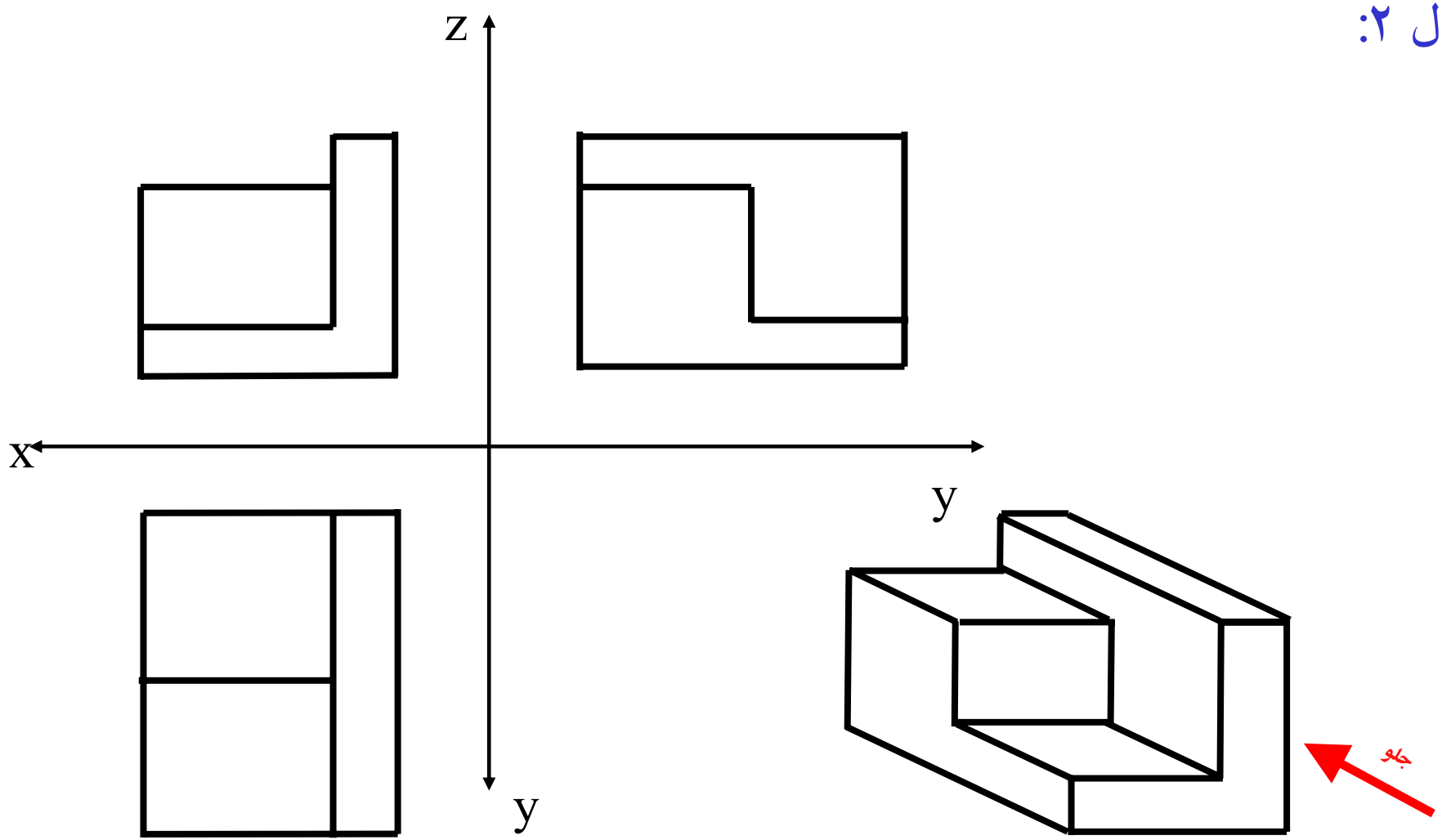

رسم سه نما

مثال ۳:

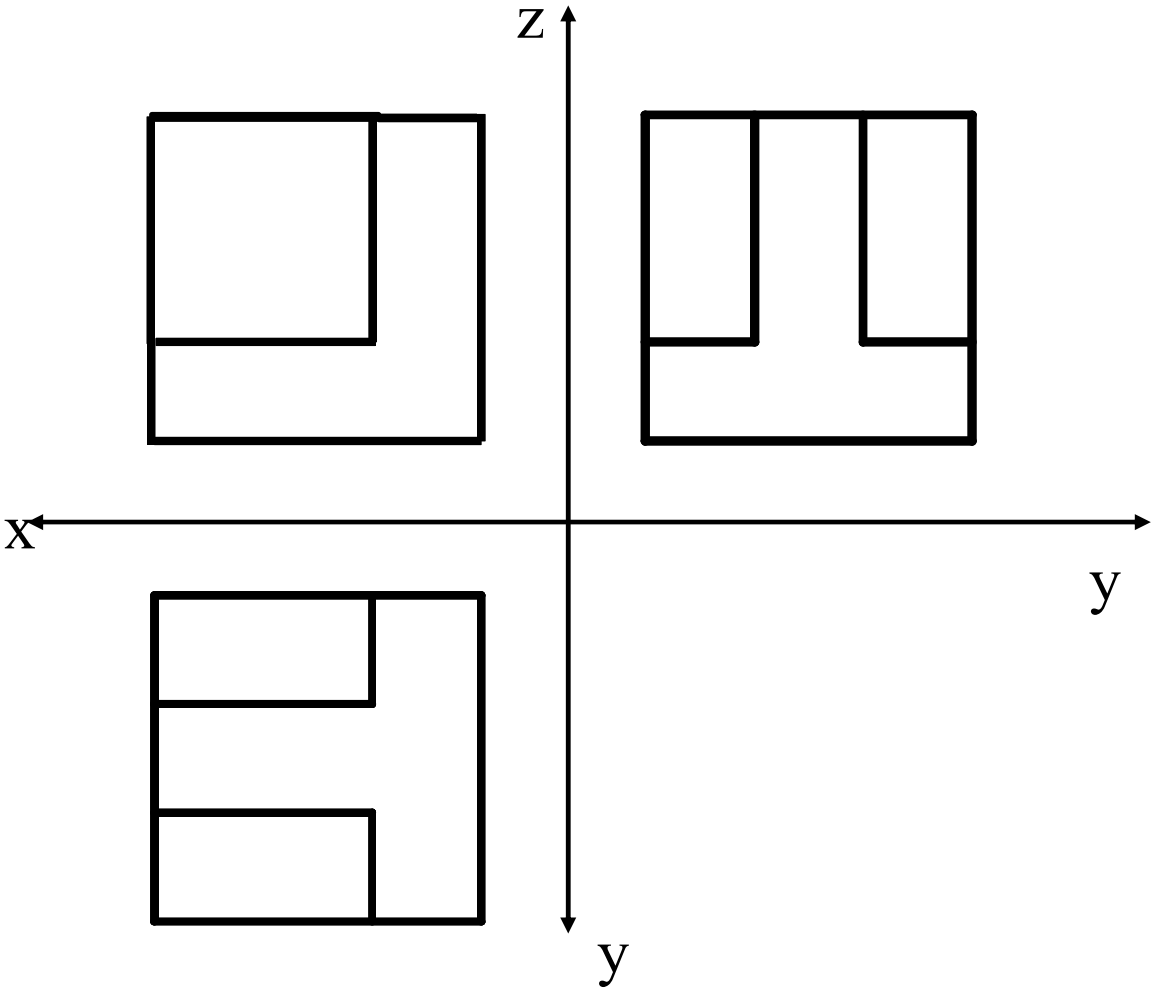

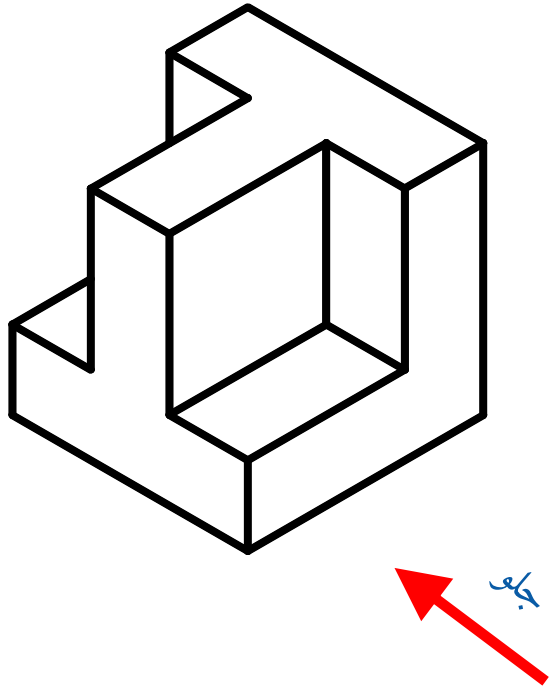

رسم سه نما

مثال ۴:

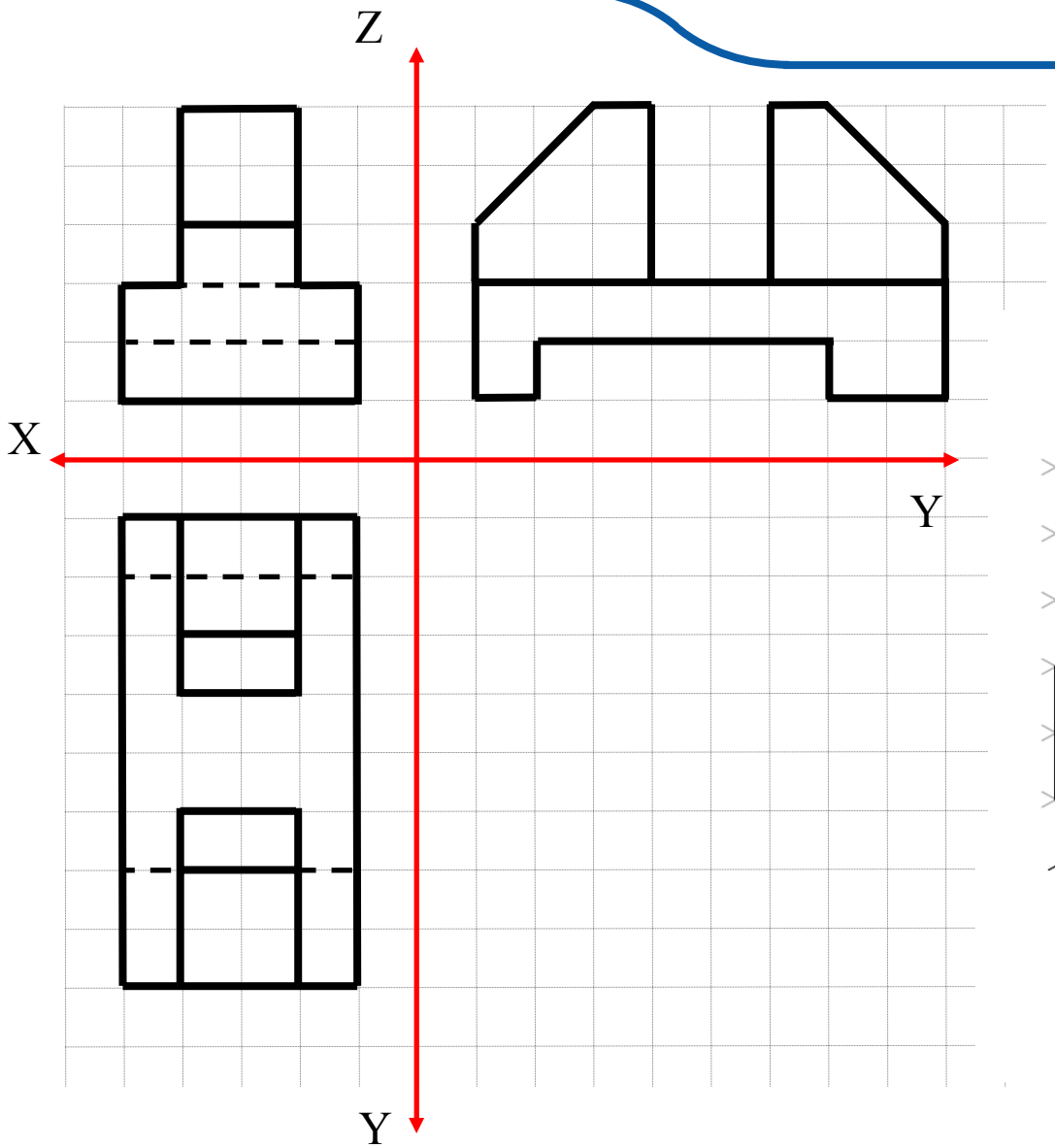

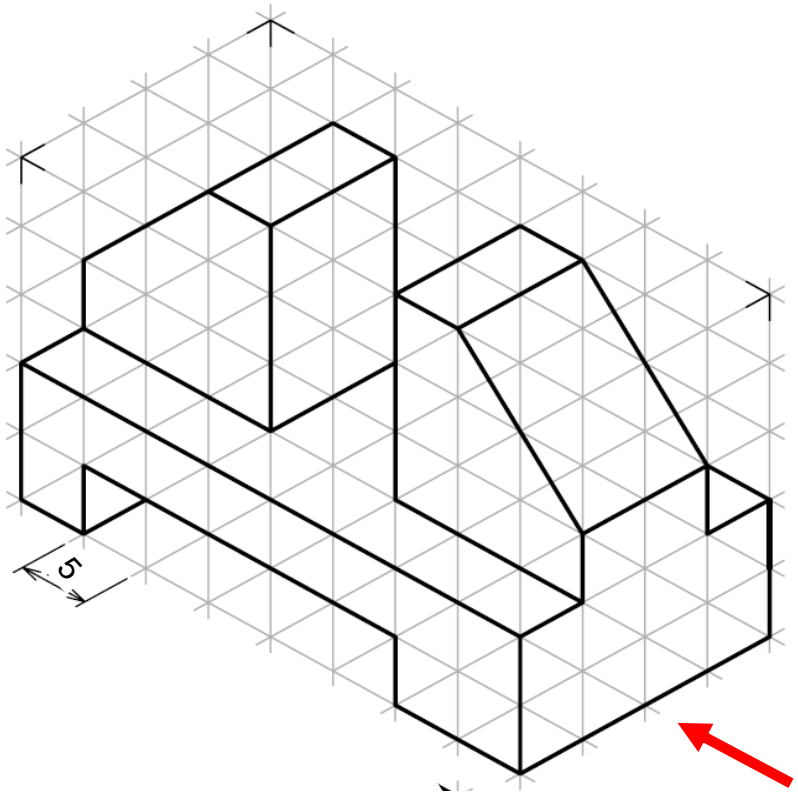

مثال ۵:

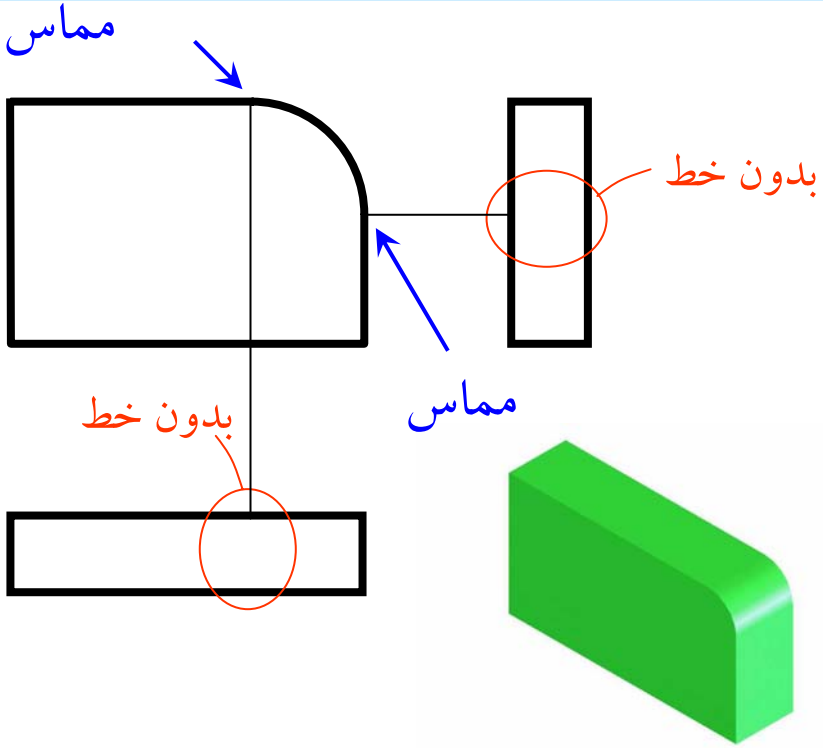

اگر سطوح دوار و یا مستوی بر یکدیگر مماس شوند، در این صورت هیچ اثری نظیر خط در تصویر ایجاد نمی‌شود.

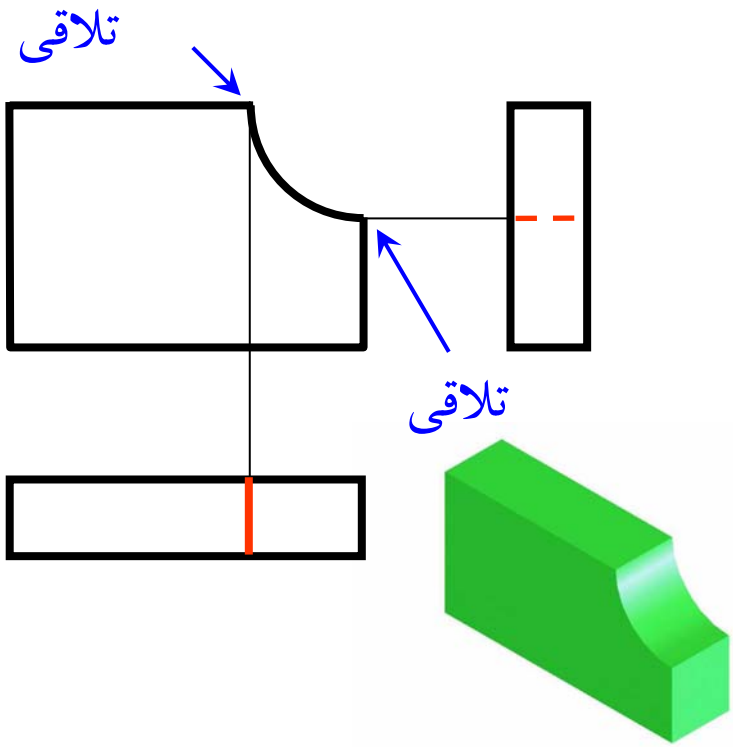

اگر سطوح دوار یا مستوی با یکدیگر تلاقی داشته باشند، در این صورت، اثر این تلاقی در تصویر خط یا منحنی ایجاد می‌شود.

رسم سه نما

مثال ۶:

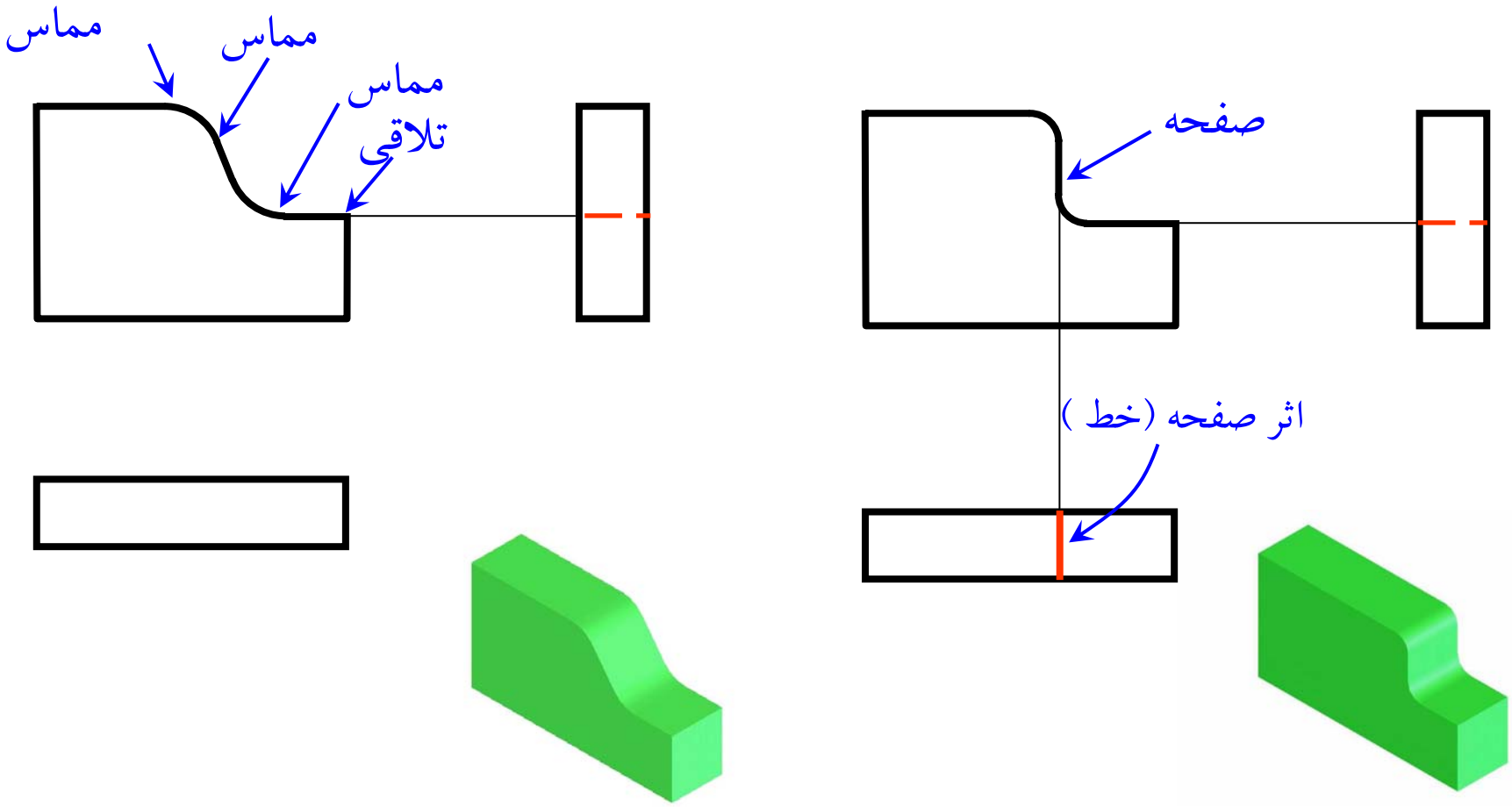

رسم سه نما

مثال ۷:

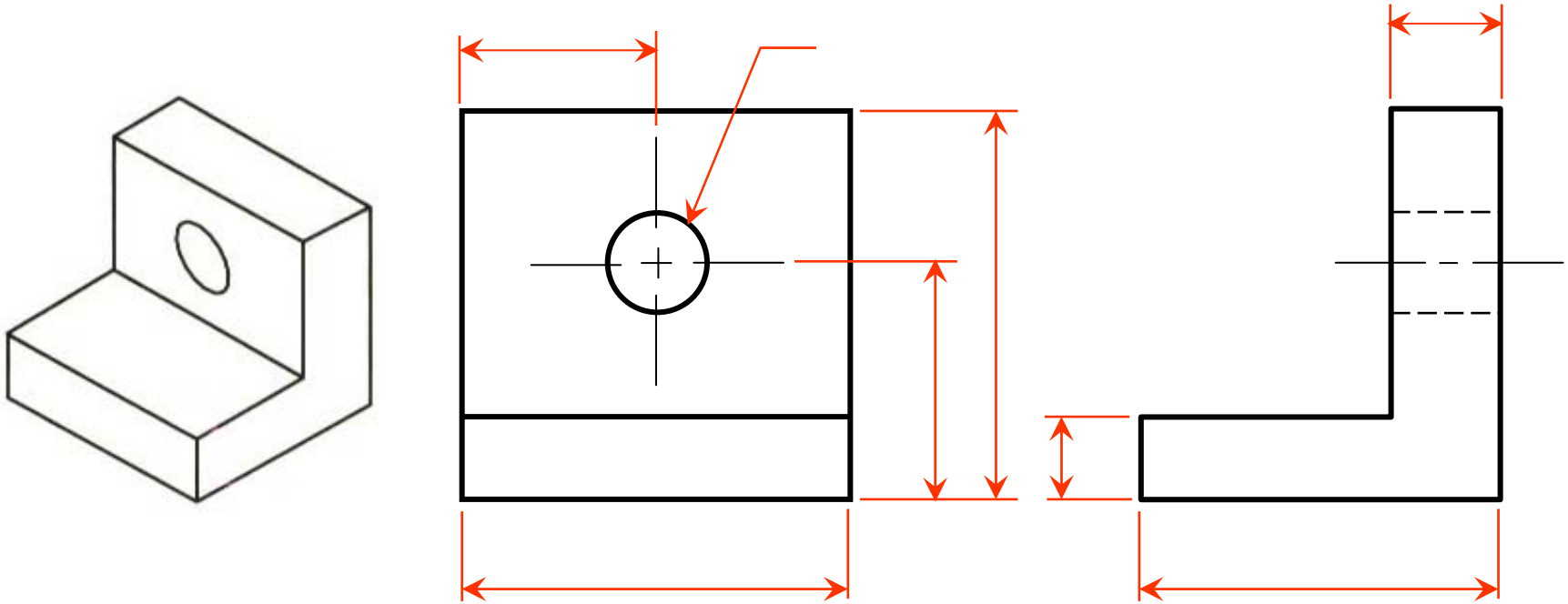